Los números 4, 5 y 0

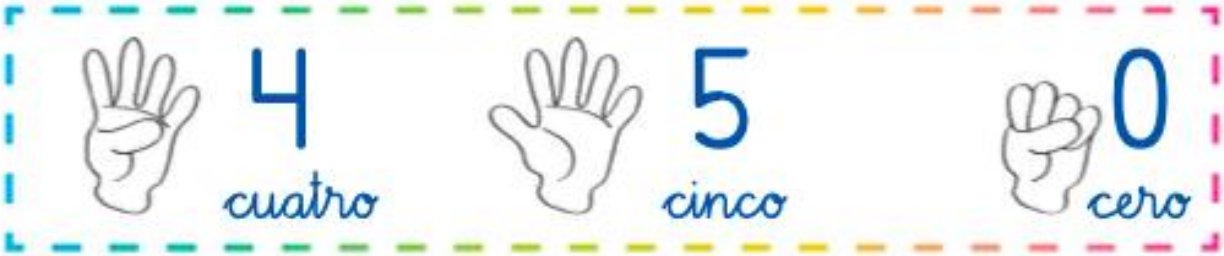

1 Escribe.

4

5

0

2

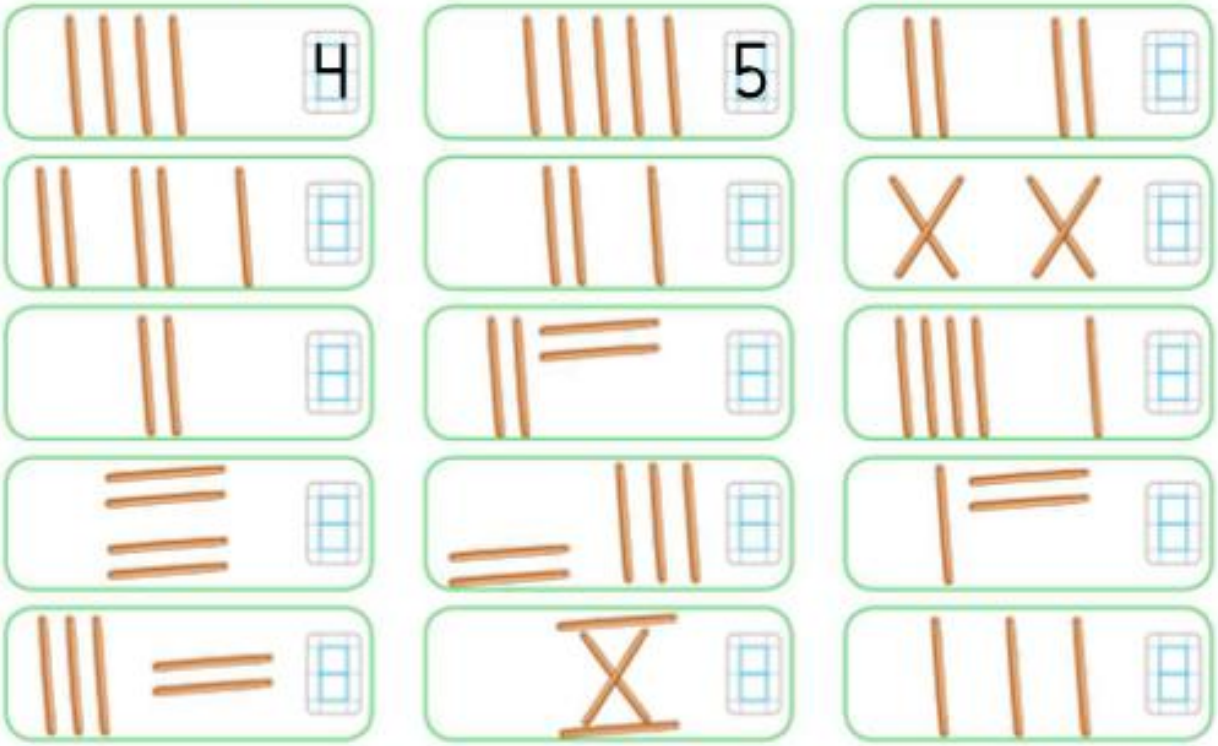

¿Cuántos hay? Escribe el número en su lugar.

Descomponemos números

4 ▶ 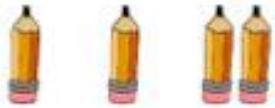

4 = 1 + 1 + 2

5 ▶ 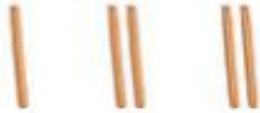

5 = 1 + 2 + 2

1

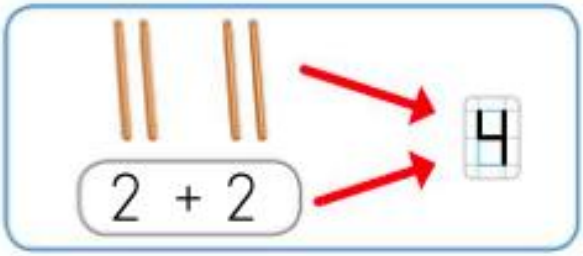

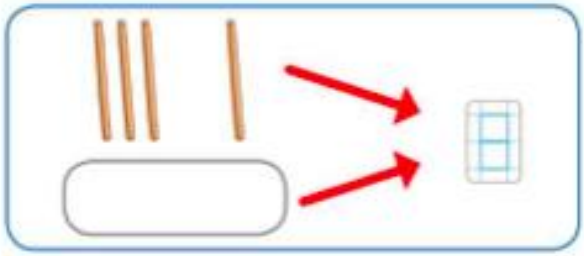

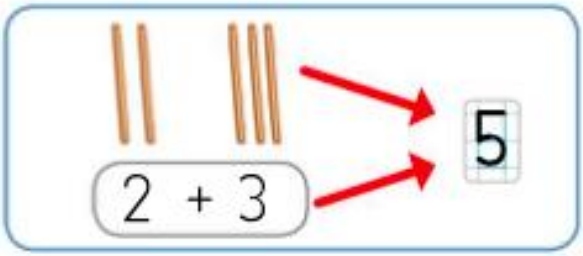

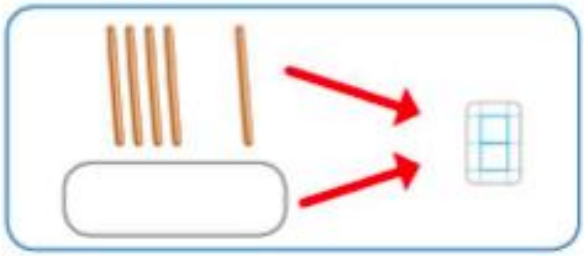

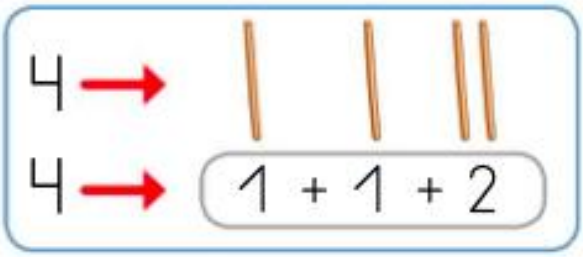

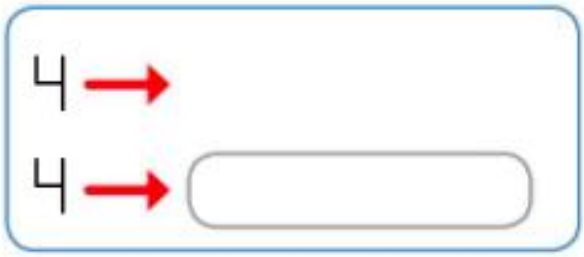

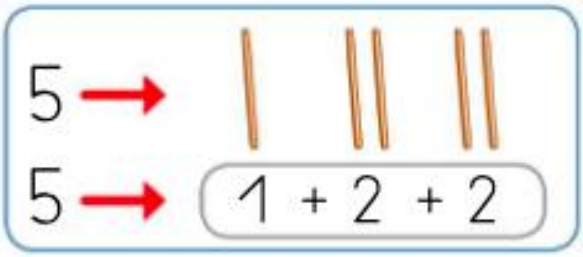

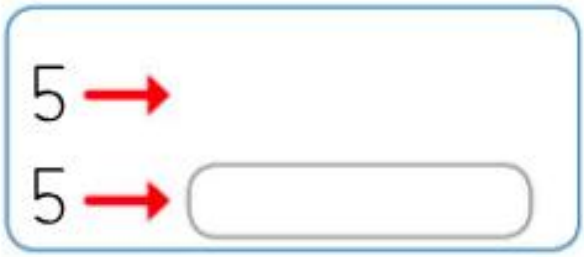

Completa.