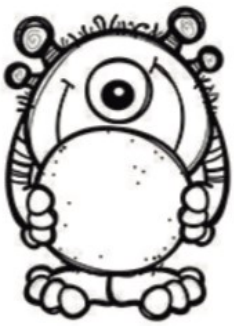

10

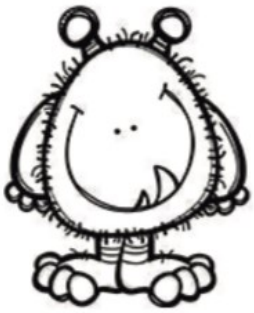

2

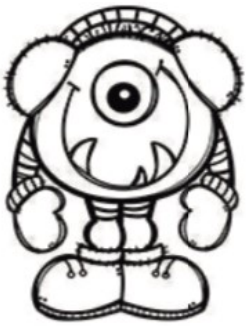

5

Fíjate en el valor de cada monstruo y suma cuánto valor tiene cada grupo de monstruos.

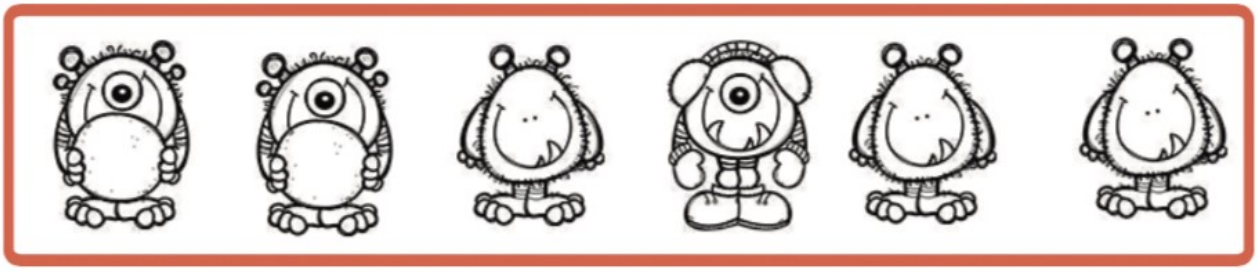

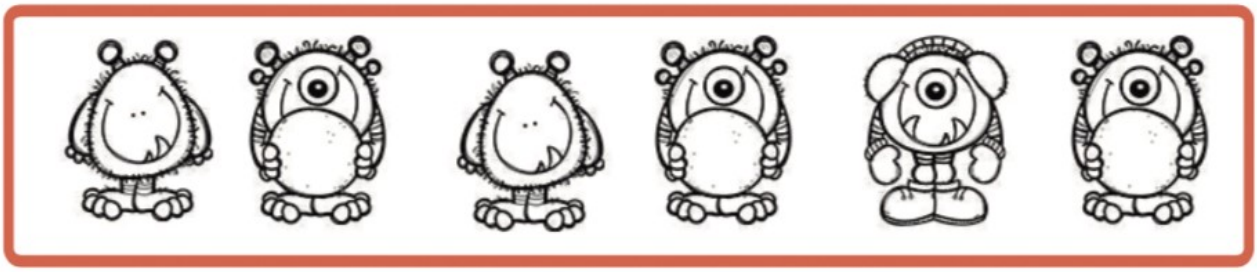

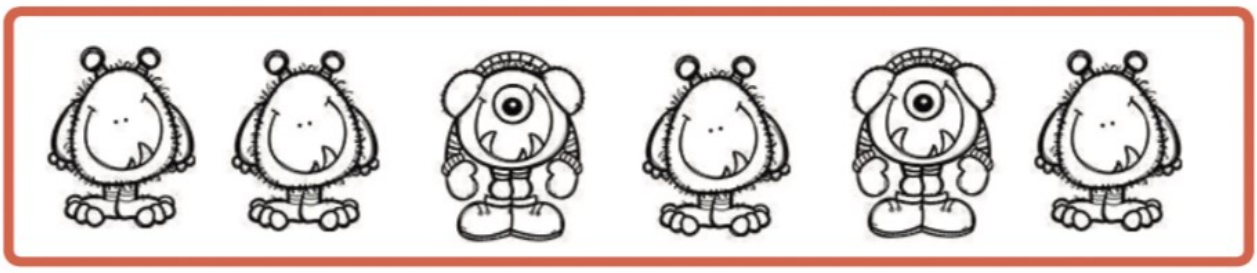

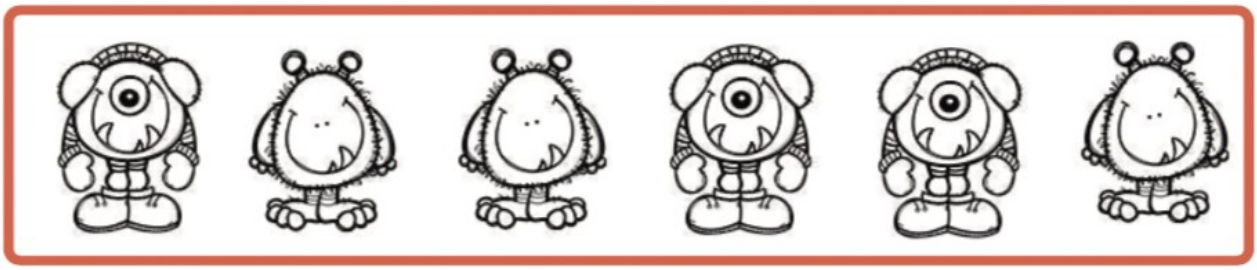

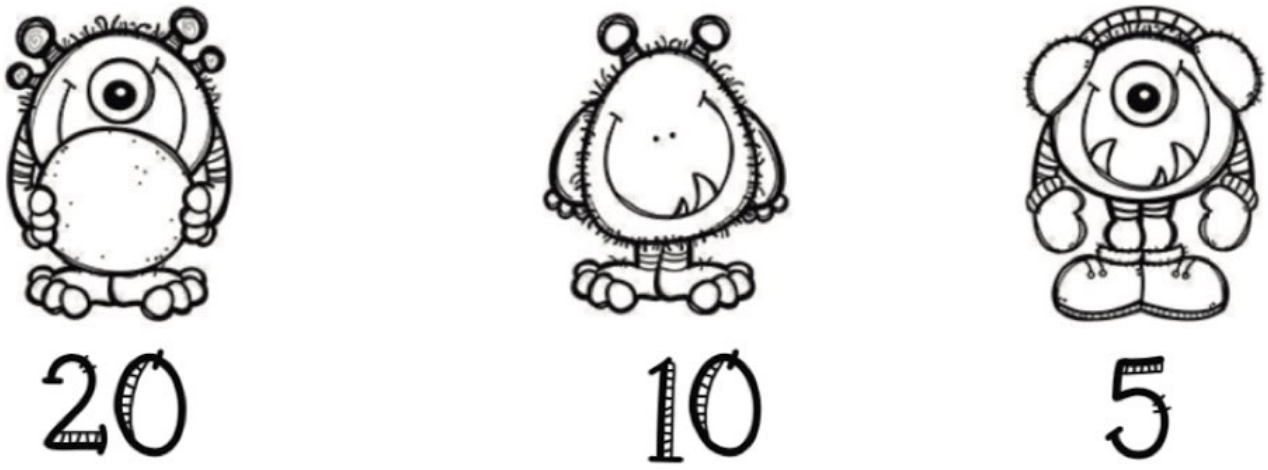

Fíjate en el valor de cada monstruo y suma cuánto valor tiene cada grupo de monstruos.

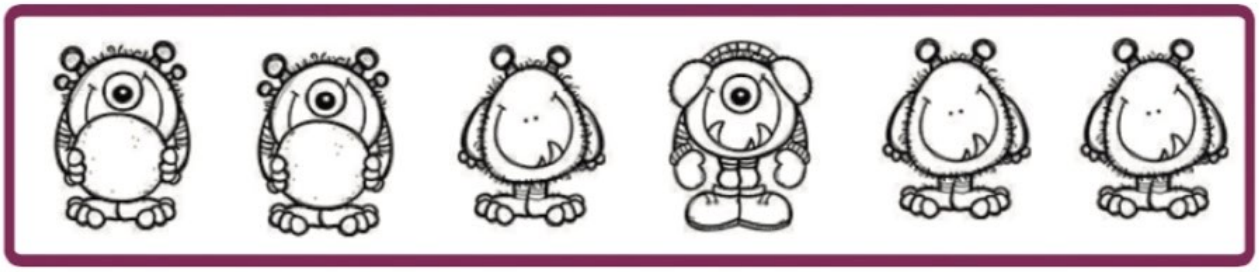

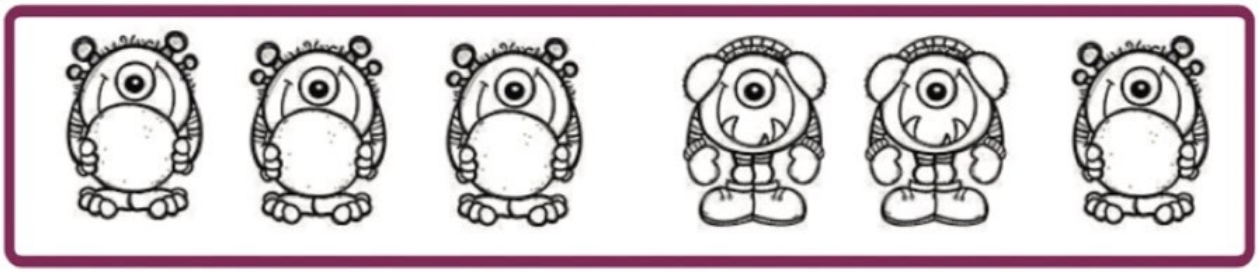

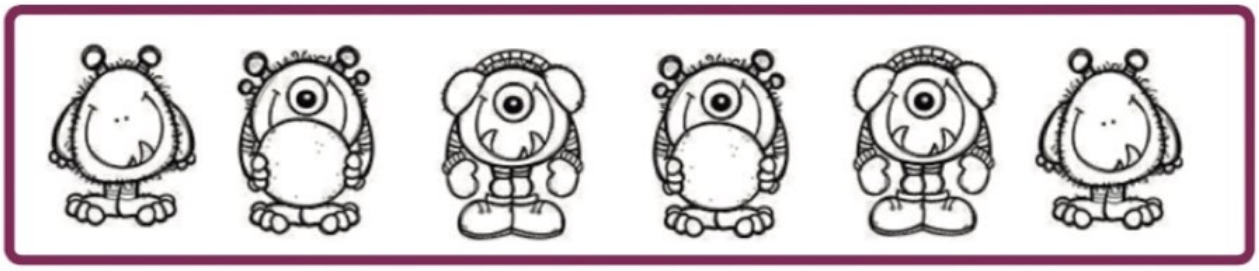

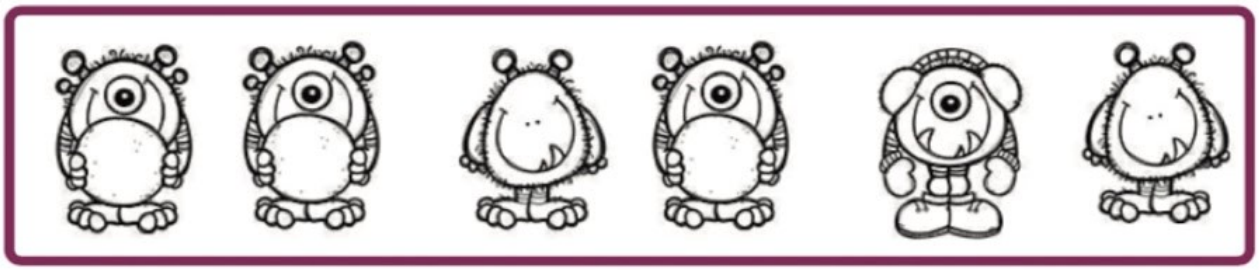