FICHA 2

Números hasta el 99

1 Completa.

75 ▶ | D | U | ▶ Setenta y

93 ▶ | D | U | ▶

87 ▶ | D | U | ▶

2 Escribe el número siguiente o el anterior y completa.

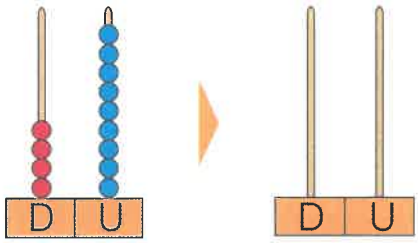

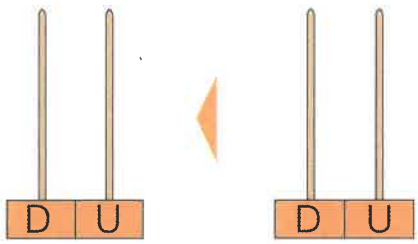

49 ▶ 50

4 D y ☐ U ▶ ☐ D y ☐ U

☐ ◀ 70

☐ D y ☐ U ◀ ☐ D y ☐ U

3 Completa las series.

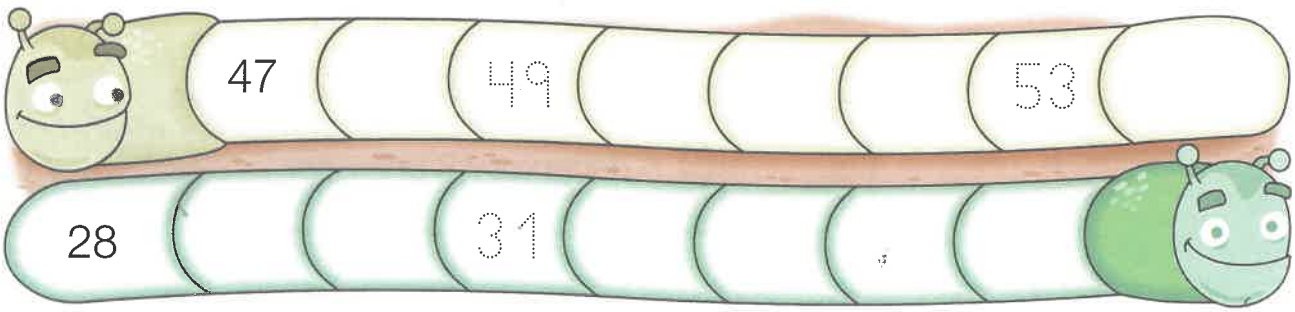