# PROGRAMACIÓN DIARIA

## 3º EDUCACIÓN PRIMARIA – CEIP FOGAR

**04/05/20:**

### LINGUA GALEGA

## O noso corpo

**1**

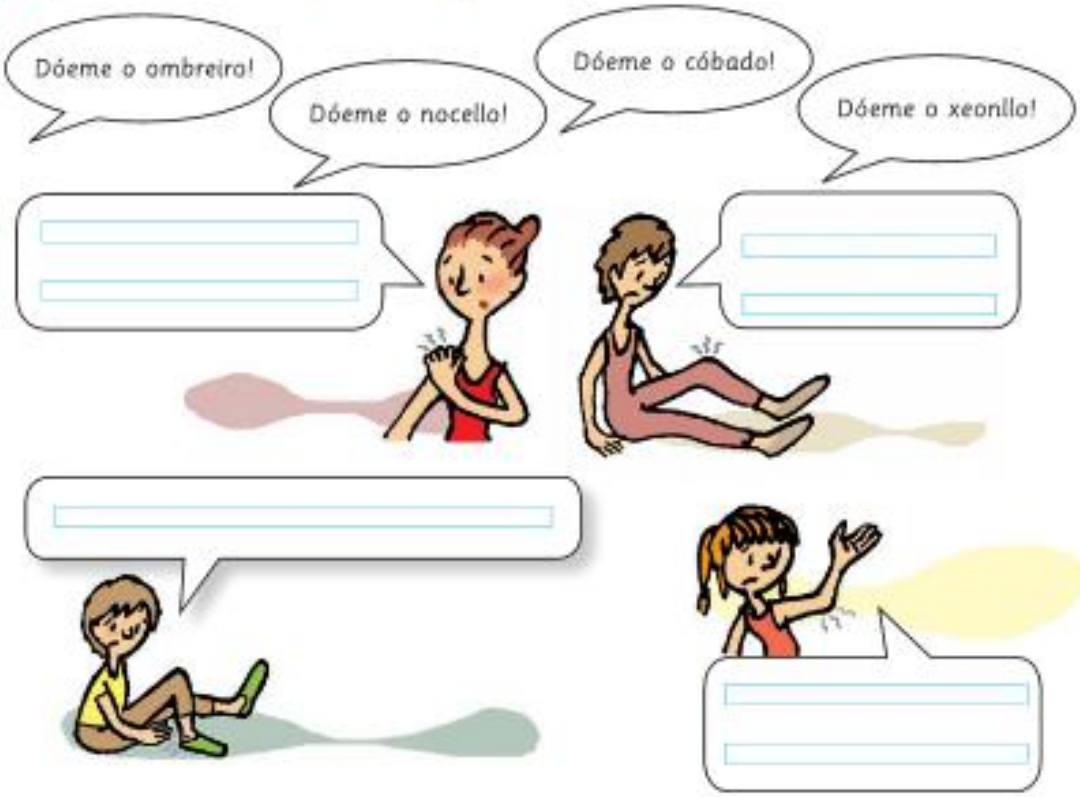

Copia o texto de cada globo no lugar correspondente. Que lle doe a cada un?

**2**

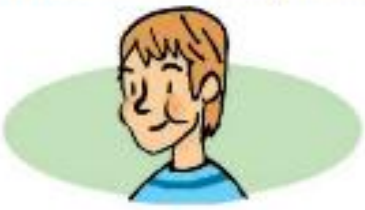

Relaciona cada nome coa parte do debuxo correspondente.

- meixela
- cella
- queixo

- caluga
- cabelo
- orella

**3** Escribe o nome da parte do corpo en que se coloca cada obxecto. Despois, indica se é un adorno (A) ou unha protección (P).

- ombreira ▸ ombro (A)
- orelleiras ▸ _____ ( )
- xeonlleira ▸ _____ ( )
- brazalete ▸ _____ ( )
- pulseira ▸ _____ ( )
- dedal ▸ _____ ( )

**4**

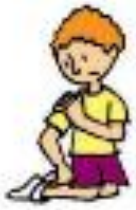

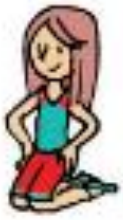

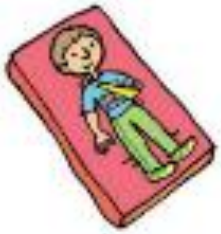

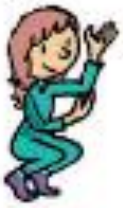

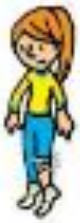

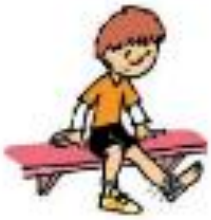

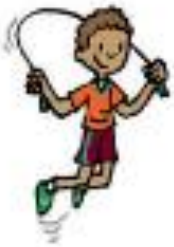

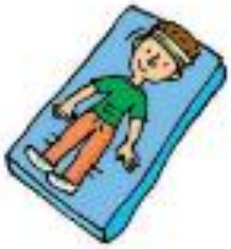

**Le as pistas e escribe o nome de cada rapaz debaixo do debuxo correspondente.**

- Xaime está sentado e ten o nocello vendado.
- Antón está axeonllado e toca o seu ombro.
- David está deitado e leva unha fita na fronte.
- Anxo está saltando á corda.
- Ana está na punta dos pés e ten unha venda no xeonllo.
- Sara está axeonllada e ten as mans na cintura.
- Rafael está deitado e ten un brazo vendado.
- Sabela está anicada e toca o seu cóbado.

**5**

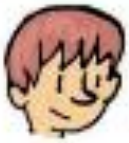

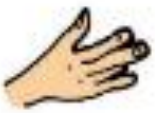

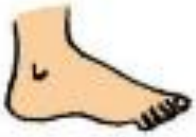

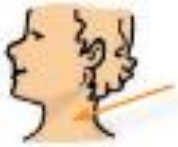

**Escribe estas palabras debaixo da parte do corpo con que se relacionan.**

| | | | |
|---|---|---|---|
| manda | colar | pedal | carapucha |
| cabezal | manicura | colariño | pedestre |

## SABER FACER ELABORAR UN FOLLETO INFORMATIVO

**1**

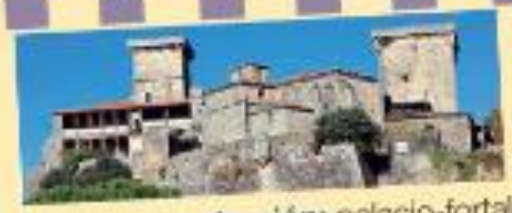

Completa o texto de presentación do folleto cos datos da ficha.

**Tipo de construción:** palacio-fortaleza

**Época de construción:** Idade Media

**Torres:** Torre das Damas, Torre da Homenaxe

**Localidade:** Monterrei (Ourense)

O castelo de Monterrei é un _____ construído na _____. Atópase en _____, na provincia de _____. Posúe dúas _____.

**2** Relaciona estes elementos para coñecer máis datos sobre o castelo.

| | |
|---|---|
| Na actualidade o castelo está destinado ▪ | ▪ un hospital de peregrinos. |
| Dentro do recinto do castelo existiu ▪ | ▪ a fins turísticos. |

**3** Elabora o texto do folleto sobre o castelo de Monterrei a partir da información anterior.

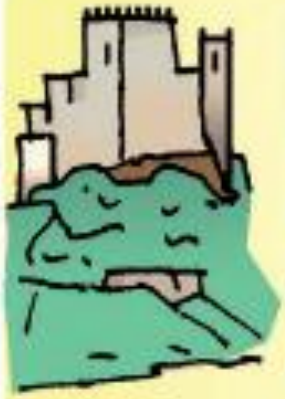

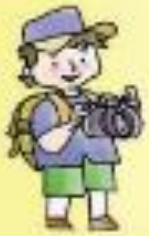

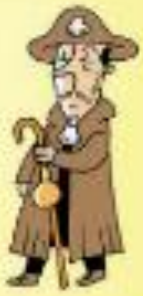

**O castelo de Monterrei: séculos de historia dominando o val**

# MATEMÁTICAS

https://www.youtube.com/watch?v=3BJeYFcx0iU

Recordad

## ¿ Cómo se leen las horas ?

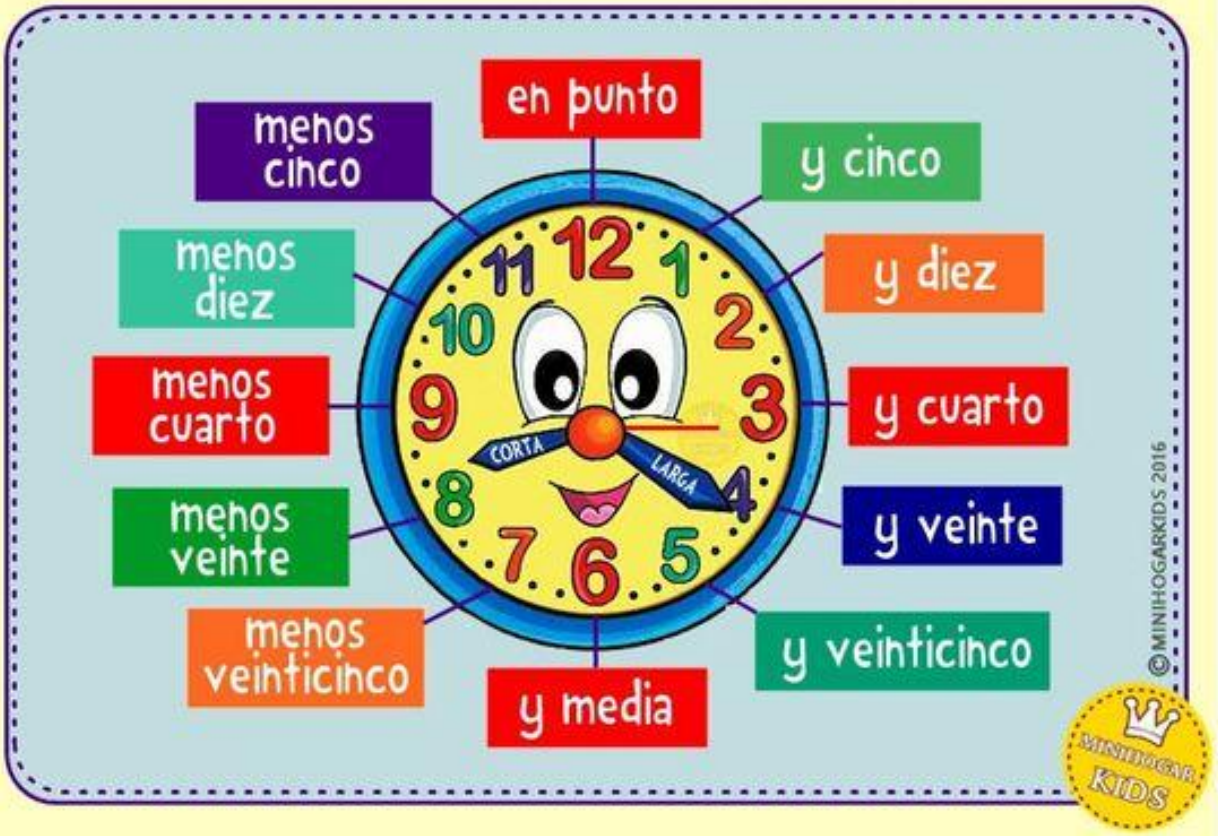

La manecilla corta indica "LA HORA QUE ES" y la manecilla larga indica "LOS MINUTOS".

Las manecillas siempre GIRAN A LA DERECHA.

En la esfera de tu reloj tienes un total de 60 MINUTOS. Porque HAY 12 NÚMEROS Y de número a número hay 5 minutos.

Cada 60 minutos la manecilla corta CAMBIA al siguiente número. Asi que cada 60 minutos CAMBIA de hora y ES UNA HORA MAS.

# El reloj de agujas

**1** Escribe la hora que marca cada reloj.

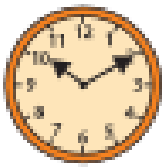
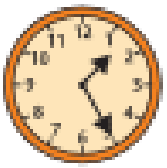
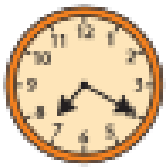

_____ _____ _____

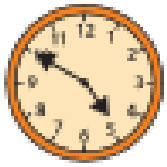
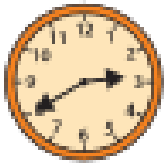
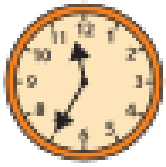

_____ _____ _____

**2**

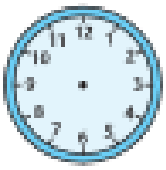

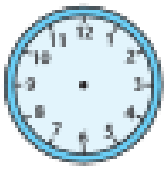

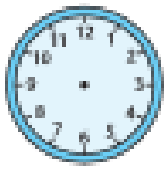

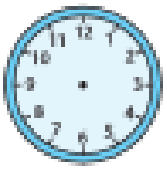

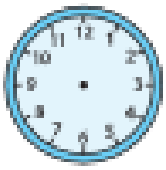

Dibuja las manecillas para que cada reloj marque la hora que se indica.

| Las 8 y cinco | Las 7 y veinte | Las 10 y diez | Las 4 menos diez | Las 3 menos cinco |
|---|---|---|---|---|

**3**

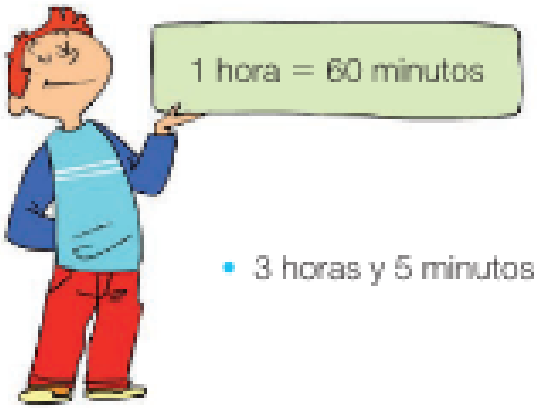

Lee y calcula cuántos minutos son.

- 2 horas
- Media hora
- 1 cuarto de hora
- 3 horas y 5 minutos
- 2 horas y media
- 5 horas y cuarto

# Haz los productos

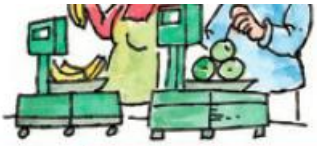

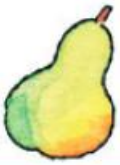

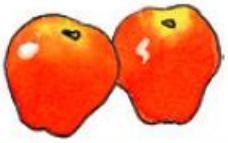

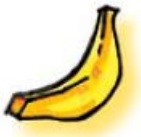

| X | 8 | 9 |
|---|---|---|
| 0 | | 0 |
| 1 | 8 | |
| 3 | | 27 |
| 5 | 40 | |
| 7 | | 63 |
| 9 | 72 | |
| 10 | | 90 |
| 8 | 64 | |
| 6 | | 54 |
| 4 | 32 | |

| X | 10 | 4 |
|---|---|---|
| 2 | 20 | |
| 6 | | 24 |
| 10 | 100 | |
| 1 | | 4 |
| 5 | 50 | |
| 9 | | 36 |
| 3 | 30 | |
| 7 | | 28 |
| 8 | 80 | |
| 0 | | 0 |

| X | 9 | 8 |
|---|---|---|
| 9 | | |
| 8 | | |
| 7 | | |
| 6 | | |
| 9 | | |
| 6 | | |
| 8 | | |
| 7 | | |
| 6 | | |
| 9 | | |

| X | 6 | 7 |
|---|---|---|
| 6 | | |
| 8 | | |
| 9 | | |
| 7 | | |
| 6 | | |
| 7 | | |
| 8 | | |
| 9 | | |
| 6 | | |
| 7 | | |

| X | 6 | 8 |
|---|---|---|
| 6 | | |
| 8 | | |
| 7 | | |
| 8 | | |
| 6 | | |
| 9 | | |
| 6 | | |
| 9 | | |
| 7 | | |
| 9 | | |

| X | 7 | 9 |
|---|---|---|
| 9 | | |
| 8 | | |
| 6 | | |
| 9 | | |
| 7 | | |
| 6 | | |
| 9 | | |
| 6 | | |
| 8 | | |
| 7 | | |

## CIENCIAS NATURAIS

1. **Escribe ao lado de cada oración o Reino ao que se refire:**

**R. animal - R. vexetal - R. fungos - R. moneras - R. protistas**

Pertencen a este grupo as árbores e os arbustos. _____

Os seres máis importantes deste reino son as bacterias._____

Forman parte deste grupo seres unicelulares como os protozoos. _____

Teñen capacidade para desprazarse por sí mesmos. _____

Pertencen a este grupo organismos coma as algas. _____

Os seres humanos pertencemos a este grupo. _____

Teñen algunhas partes de cor verde e fabrican o seu alimento. _____

Están formados polas células máis pequenas que existen. _____

Os cogomelos e os fungos son deste reino. _____

Non se poden desprazar e aliméntanse doutros seres. _____

2.

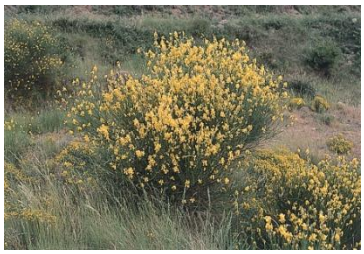

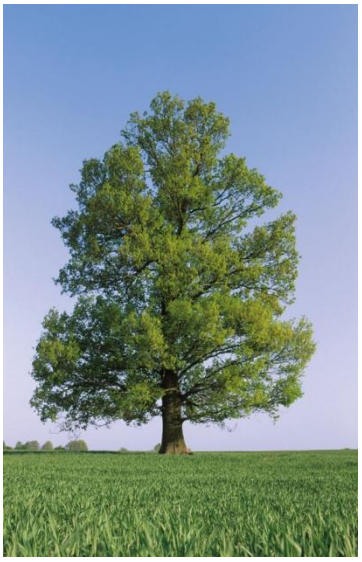

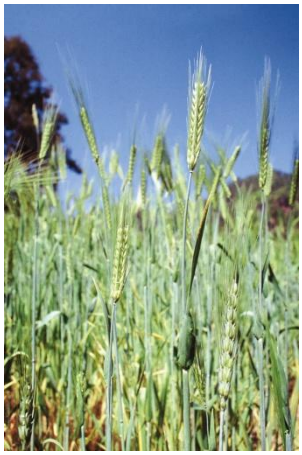

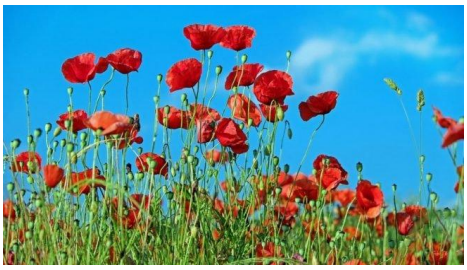

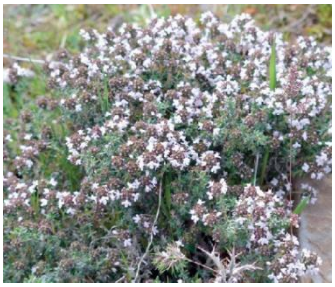

**Indica si se trata dunha herba , dunha árbore ou dun arbusto.**

**Margarida** .....

**Xesta** .....

**Castiñeiro** .....

**Trigo** .....

**Pexegueiro** .....

**Maceira** .....

**Papoula** .....

**Romeu** .....

**05/05/20:**

## LENGUA CASTELLANA

### Un nuevo hogar

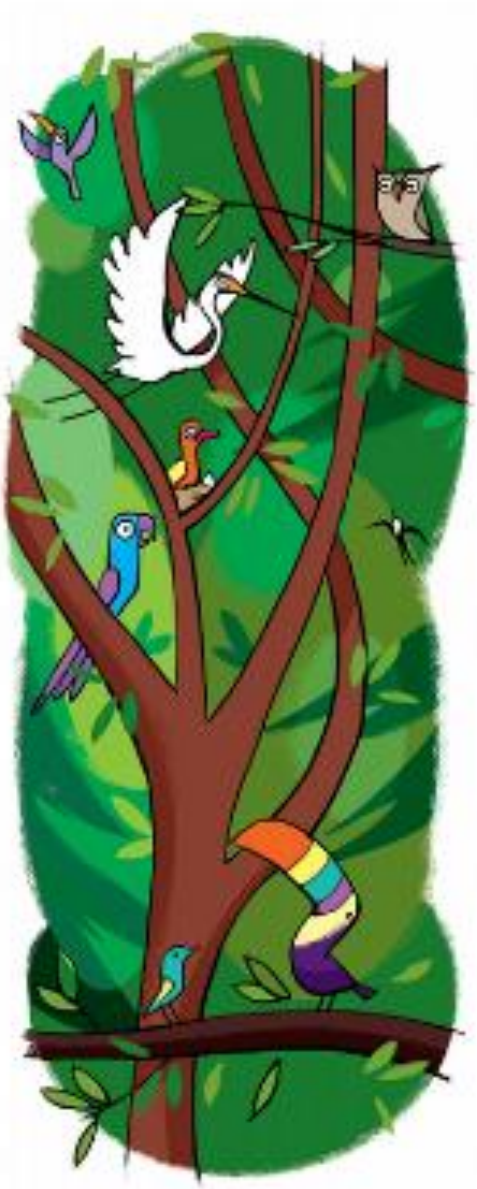

Hace muchísimo tiempo las aves vivían en un valle de frondosos árboles. Golondrinas, búhos, cóndores, águilas..., todos tenían un hogar agradable.

A diario las aves celebraban el nacimiento de nuevas crías que vivían en los árboles. Cada día crecía el número de árboles ocupados por las pequeñas crías.

Llegó un día en que no quedó un solo árbol libre. ¿Adónde irían? A lo lejos había unas empinadas montañas, los Andes, pero ningún ave se atrevía a ir allí. Se decía que era un gélido lugar del que nadie nunca había regresado.

Ante la gravedad del problema, las aves se reunieron. Mientras algunas se lamentaban, el cóndor dijo:

–No hay otra alternativa. Hay que ir a los Andes.

Todos enmudecieron. ¡Era una auténtica locura! Pero, cuando se quisieron dar cuenta, el cóndor ya se había ido.

Pasaron varios días sin noticias suyas. Todos temieron lo peor.

Un día, al despertarse, el gallo vio al cóndor a su lado. ¡Y a punto estuvo de desmayarse! Más tarde, el cóndor contó que aquellas montañas tenían pequeñas cuevas donde refugiarse del frío. ¡Y había espacio para todos!

Entonces las aves más valientes repitieron el viaje del cóndor. Y con el tiempo los Andes se convirtieron en el acogedor hogar de muchas especies.

**1** **¿Dónde vivían las aves al principio? Marca.**

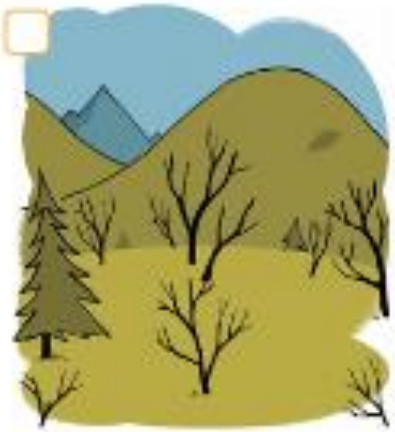

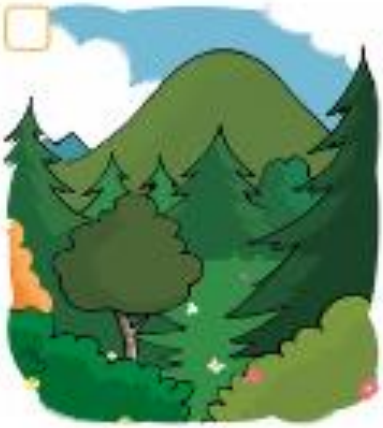

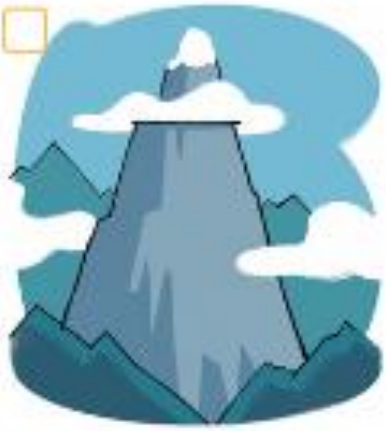

**2** **¿Qué sucedía todos los días? Copia lo correcto.**

- Que las aves se quejaban de su hogar.
- Que las aves celebraban fiestas.
- Que nacían nuevas crías en el valle.
- Que crecían grandes árboles.

**3** **Explica qué problema tuvieron las aves.**

**4** **Contesta.**

- ¿Qué hicieron las aves ante el problema?
- ¿Por qué las aves no querían viajar a los Andes?

**5**

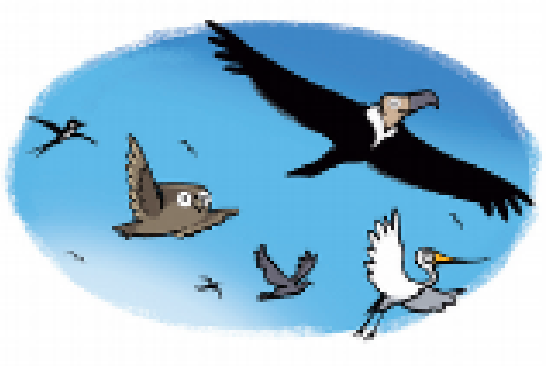

**Explica qué pasó para que las aves cambiaran de opinión sobre los Andes.**

**6** **¿Qué te parece lo que hizo el cóndor? Opina.**

# SER

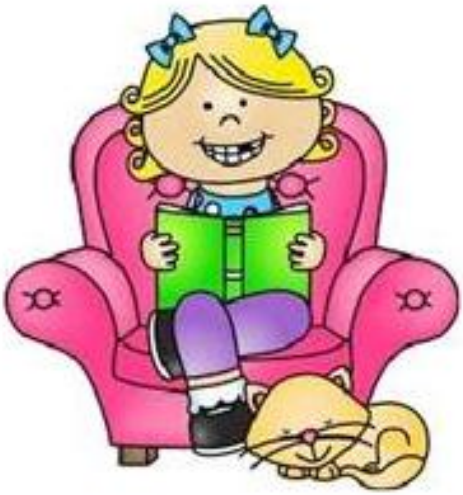

Completa con la forma correcta del verbo **ser.**

1. Tú_____inteligente.
2. Nosotros_____ amigos.
3. Ellas_____ María y Carmen
4. Vosotros_____ de Portugal.
5. Ella_____ profesora.
6. El_____médico.
7. Usted_____ José.
8. Ustedes_____turistas.
9. Yo_____soltera.
10. Tu madre_____ viuda.
11. Ellos _____hombres.
12. Nosotras _____mujeres.
13. El niño _____feliz .
14. Tú y yo _____ estudiantes.
15. La casa _____ blanca.
16. La mesa_____ de madera.
17. El reloj _____ tuyo
18. María y tú _____ gordas.
19. Los zapatos _____ de cuero.
20. Vosotros _____ españoles.
21. Mi padre y mi madre _____ de Ecuador.
22. Nuestra escuela _____ moderna.

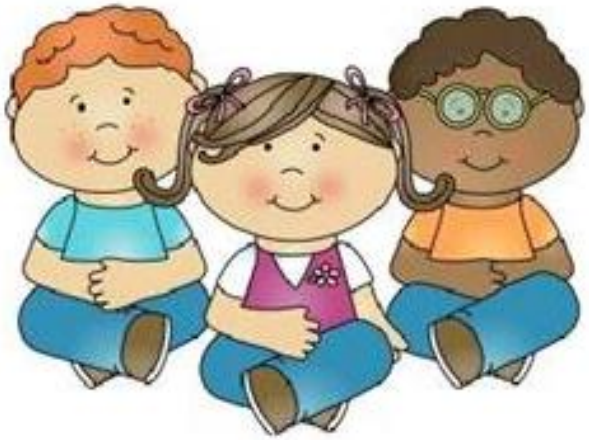

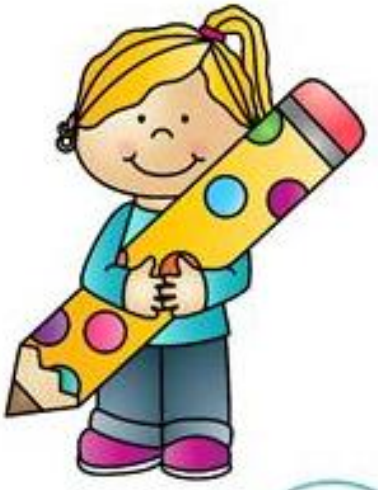

WHIMSY CLIPS

# MATEMÁTICAS

https://www.youtube.com/watch?v=RqPYRcVO8j8

https://www.youtube.com/watch?v=c1pNu5eEuco

## EL RELOJ DIGITAL

La hora se lee directamente en este orden:

horas : minutos : segundos (si los hay)

Formato 12 horas

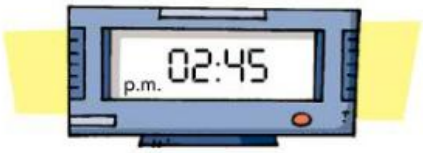


Las dos de la tarde y cuarenta y cinco minutos.

¿Qué hora marca el reloj?

a.

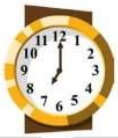

| Las 7 y veinte | Las 7 en punto | Las 7 y diez | Las 7 y diez |
|---|---|---|---|
| 1. ☐ | 2. ☐ | 3. ☐ | 4. ☐ |

b.

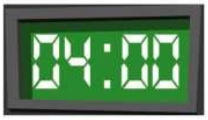


| Las 4 en punto | Las 4 y media | Las 4 y cuarto | Las 4 y diez |
|---|---|---|---|
| 1. ☐ | 2. ☐ | 3. ☐ | 4. ☐ |

c.

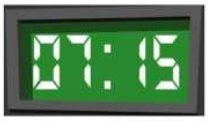


| Las 7 y media | Las 7 y cuarto | Las 7 y diez | Las 7 y veinte |
|---|---|---|---|
| 1. ☐ | 2. ☐ | 3. ☐ | 4. ☐ |

d.

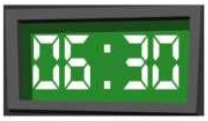


| Las 6 y cuarto | Las 6 y veinte | Las 6 y diez | Las 6 y media |
|---|---|---|---|
| 1. ☐ | 2. ☐ | 3. ☐ | 4. ☐ |

e.

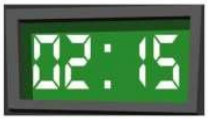


| Las 2 y cuarto | Las 2 y diez | Las 2 en punto | Las 2 y media |
|---|---|---|---|
| 1. ☐ | 2. ☐ | 3. ☐ | 4. ☐ |

f.

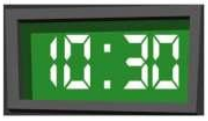


| Las 10 en punto | Las 10 y cuarto | Las 10 y media | Las 3 y diez |
|---|---|---|---|
| 1. ☐ | 2. ☐ | 3. ☐ | 4. ☐ |

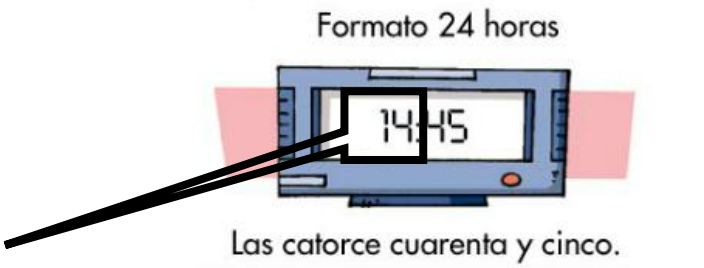


**14 – 12 =** Son las 2 :cuarenta y cinco → Son las 3 menos cuarto

Porque cuando el número que aparece en la pantalla del reloj es mayor que 12, restaremos 12 a ese número y el resultado nos dará la hora que es

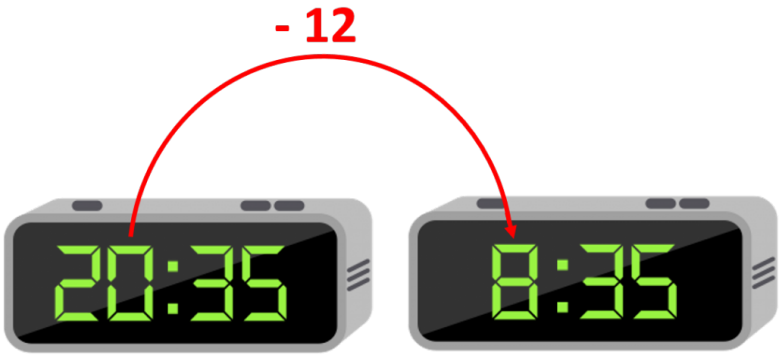


¿Qué hora marca el reloj?

a. 12:00

| Las 12 y media | Las 12 y cuarto | Las 12 en punto | Las 12 y diez |
|---|---|---|---|
| 1. ☐ | 2. ☐ | 3. ☐ | 4. ☐ |

b. 03:15

| Las 3 y media | Las 3 y veinte | Las 3 y cuarto | Las 3 y diez |
|---|---|---|---|
| 1. ☐ | 2. ☐ | 3. ☐ | 4. ☐ |

c. 04:15

| Las 4 y cuarto | Las 4 y media | Las 4 y veinte | Las 4 y diez |
|---|---|---|---|
| 1. ☐ | 2. ☐ | 3. ☐ | 4. ☐ |

d. 13:30

| La 1 y cuarto | La 1 y media | La 1 y veinte | La 1 menos cuarto |
|---|---|---|---|
| 1. ☐ | 2. ☐ | 3. ☐ | 4. ☐ |

e. 15:30

| Las 3 y media | Las 3 y cuarto | Las 3 en punto | Las 3 y diez |
|---|---|---|---|
| 1. ☐ | 2. ☐ | 3. ☐ | 4. ☐ |

f. 14:15

| Las 2 y diez | Las 2 y media | Las 2 y cuarto | Las 2 en punto |
|---|---|---|---|
| 1. ☐ | 2. ☐ | 3. ☐ | 4. ☐ |

## Observa el gráfico y resuelve.

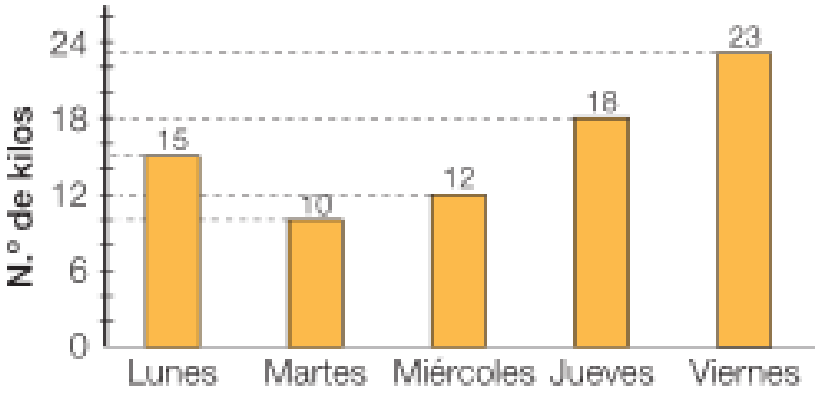

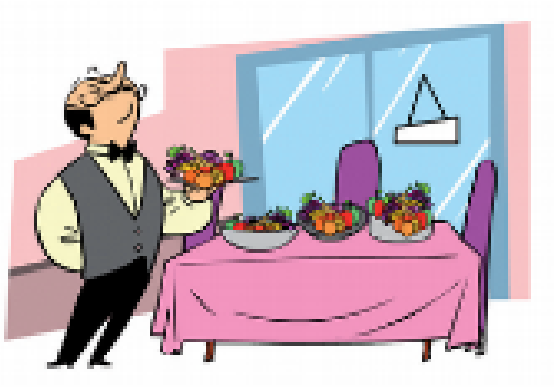

El gráfico muestra los kilos de fruta que se consumieron cada día de esta semana en el restaurante de Carmelo.

- Para el lunes y el martes, Carmelo compró 40 kilos de fruta. ¿Cuántos kilos le sobraron?

SOLUCIÓN _____

_____

- El miércoles, Carmelo recibió en el restaurante 10 kilos de naranjas, 12 kilos de manzanas y 5 kilos de plátanos. ¿Cuántos kilos de fruta le sobraron?

SOLUCIÓN _____

_____

- El jueves y el viernes de la semana pasada se consumieron 38 kilos de fruta. ¿Cuántos kilos más se han consumido en esos dos días de esta semana?

SOLUCIÓN _____

_____

- ¿Cuántos kilos de fruta se han consumido los tres primeros días de la semana menos que el jueves y el viernes juntos?

SOLUCIÓN _____

_____

## OUTRAS ACTIVIDADES

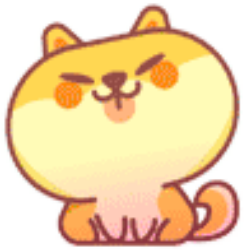

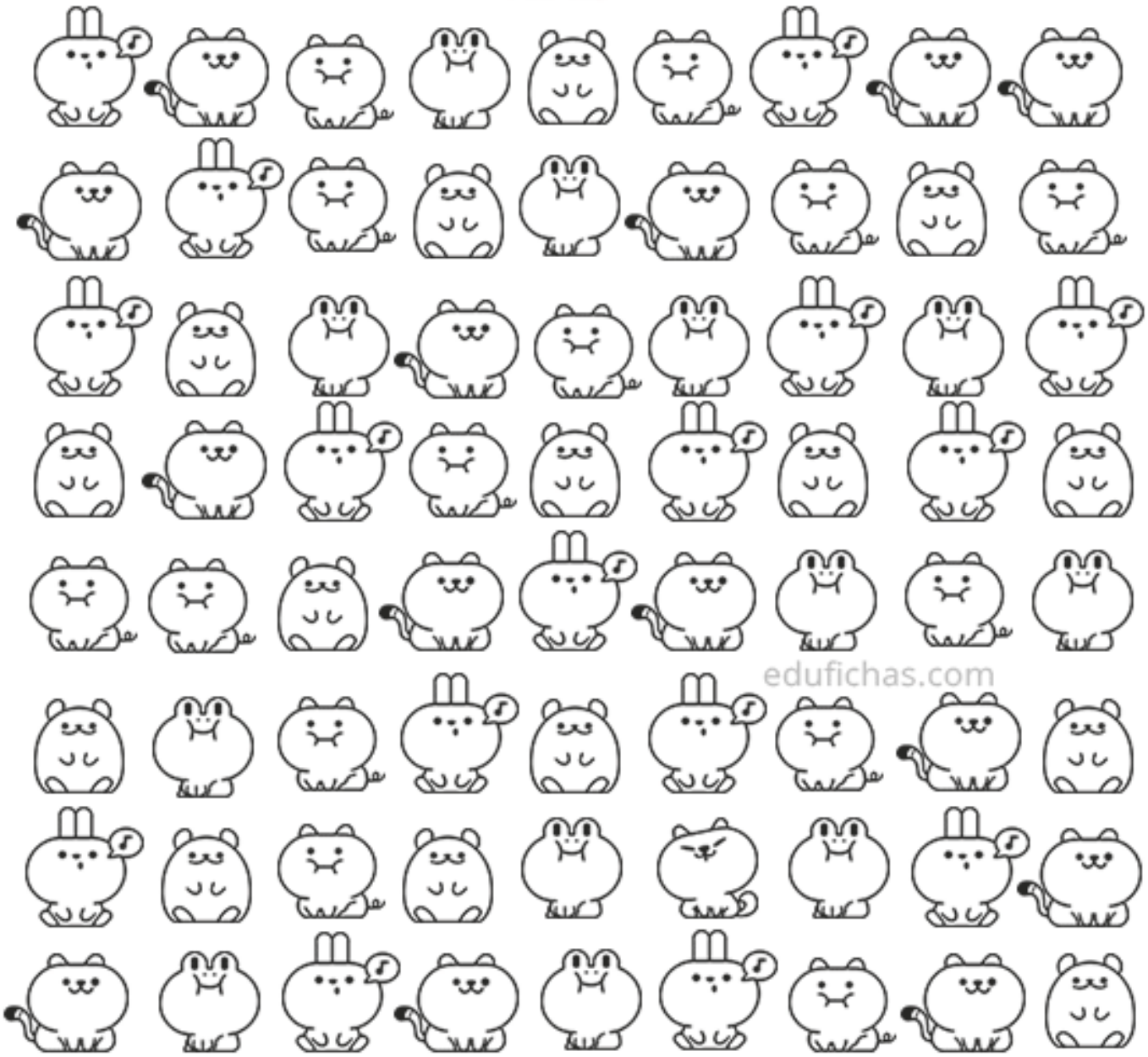

Encuentra a...

Colorea igual:

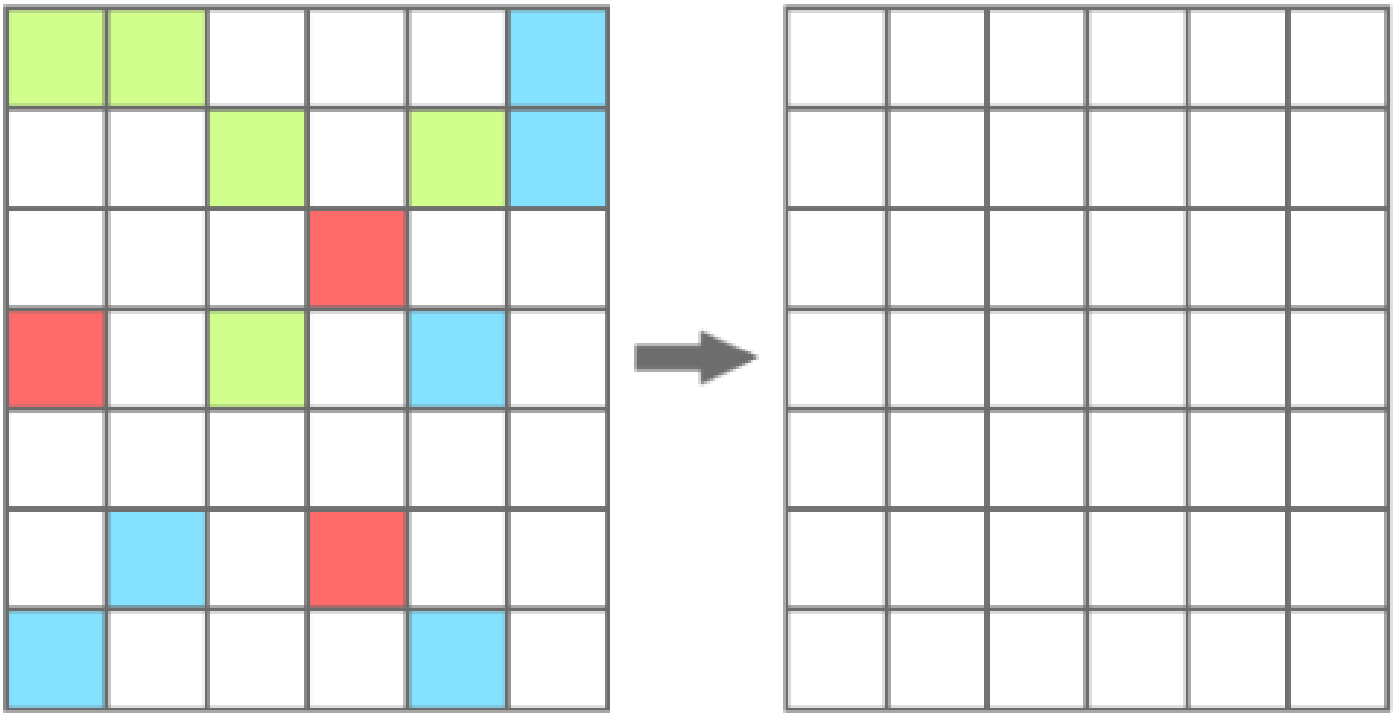

edufichas.com

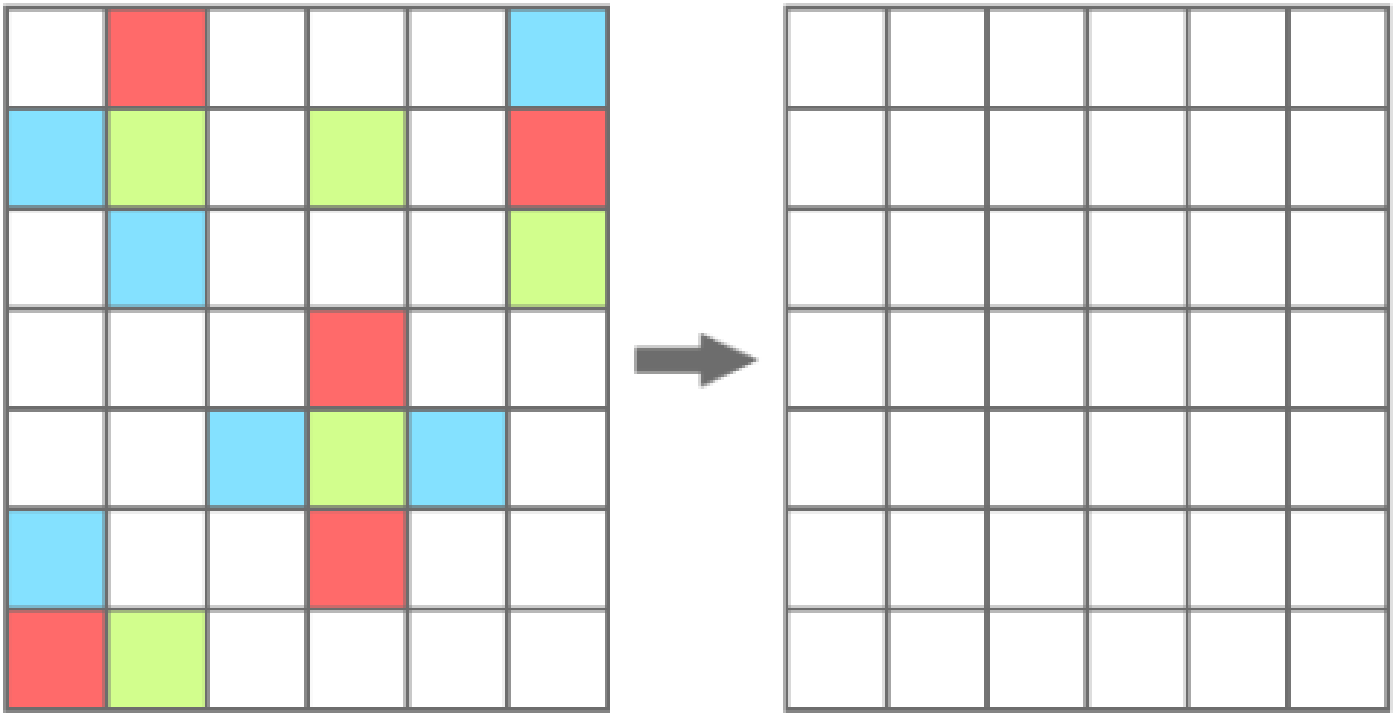

**06/05/20:**

## LINGUA GALEGA

# Alberte, o torpe

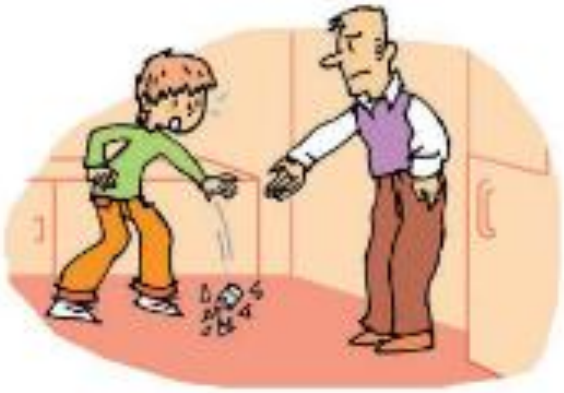

Cada vez que saía da casa, Alberte recibía o mesmo aluvión de consellos:

–Vai con coidado!

–Non rompas nada!

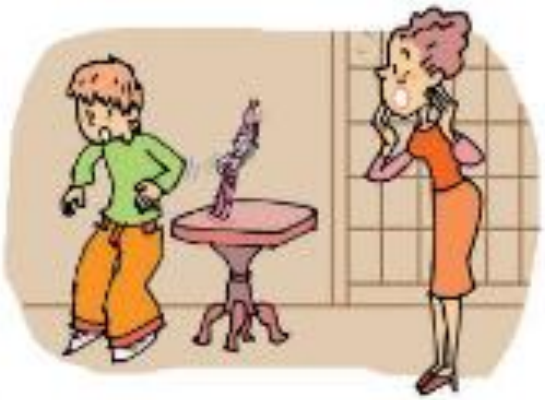

Non era estraño que llos desen, a verdade, porque Alberte tiña a desgraza de tropezar con todo aquilo co que se podía tropezar e de romper todo aquilo que era posible romper: pratos, vasos, adornos, reloxos... Un pesadelo constante!

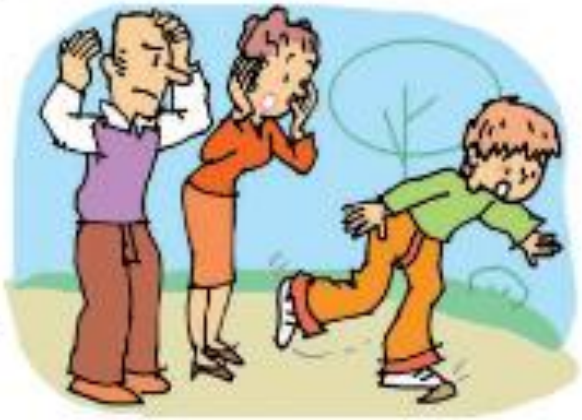

Un bo día, cando paseaba con seus pais, o can dunha veciña escapou e lanzouse a perseguir a Mica, a gata do porteiro. Mica, espantada, refuxiouse no supermercado, pero o can entrou detrás dela coma un tolo. Alberte non o pensou dúas veces: entrou no supermercado á carreira, conseguiu adiantar o can e colleu a Mica no colo antes de que sufrise ningún dano.

Cando volveu á rúa, coa gata nos brazos, a xente púxose a aplaudir. O porteiro e a dona do can aplaudíanlle porque salvara a Mica; e os clientes do supermercado, porque os librara de dous animais furiosos.

E os pais de Alberte? Os pais do rapaz aplaudían con toda a alma porque, por primeira vez na vida, o seu fillo entrara e saíra do supermercado sen romper nada. Sería posible que estivese curado?

**1 Responde.**

- Por que os pais de Alberte lle daban tantas recomendacións ao seu fillo?

- Segundo a información proporcionada na lectura, que adoitaba romper Alberte?

## 2 Escribe o nome do oficio a que se refire cada definición. Todos se mencionan na lectura.

- Viaxa polo espazo nunha nave e explora outros planetas. ▶ _____
- Apaga incendios e rescata persoas que están en perigo. ▶ _____
- Amasa o pan, cóceo no forno e, ás veces, tamén o vende. ▶ _____
- Traballa no mar, a bordo dun barco. ▶ _____

## 3 Marca o significado correcto das expresións destacadas.

Estrela **non se vía en disposición** de decidirse por un único oficio.

- ☐ Non se sentía capaz.
- ☐ Non tiña tempo.

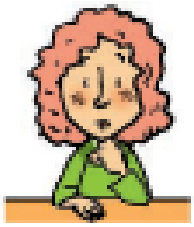

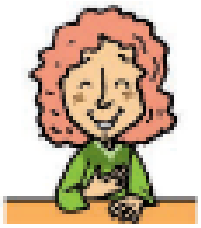

Cando soou o timbre, **alegrouse unha barbaridade.**

- ☐ Alegrouse moi pouco.
- ☐ Alegrouse moitísimo.

Máis tarde contoulles aos avós **as súas inquietudes.**

- ☐ As súas preocupacións.
- ☐ Os deberes que tiña.

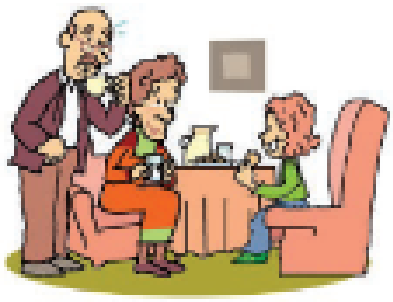

## 4 Responde.

- Por que Estrela non se vía en disposición de elixir un único oficio? _____

_____

- Que lle propuxo o avó? _____

Por que? _____

_____

## 5 Explica que oficio che gustaría desempeñar a ti.

_____

# MATEMÁTICAS

https://www.youtube.com/watch?v=jfOCl8vxf8w

https://www.youtube.com/watch?v=gMkHvSMI8BI

RELOJ DIGITAL

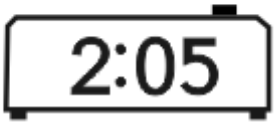


**Recordad**

AM antes mediodía
PM después mediodía

En reloj digital:

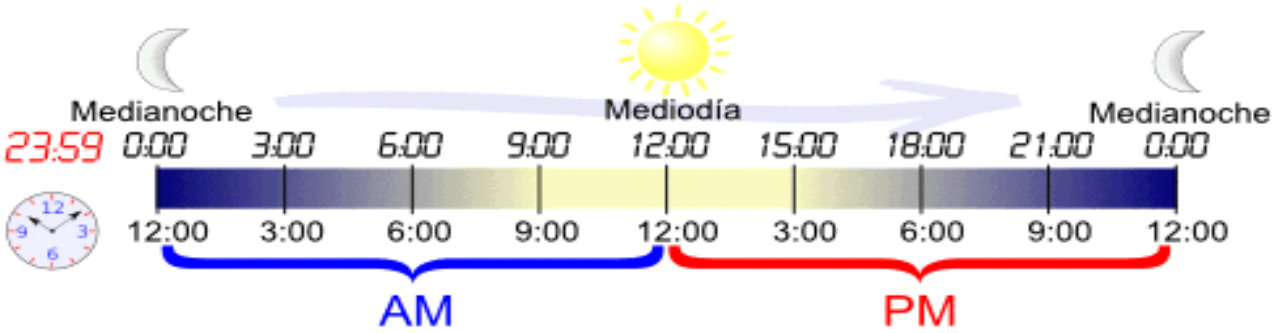

- en punto = _ _:00

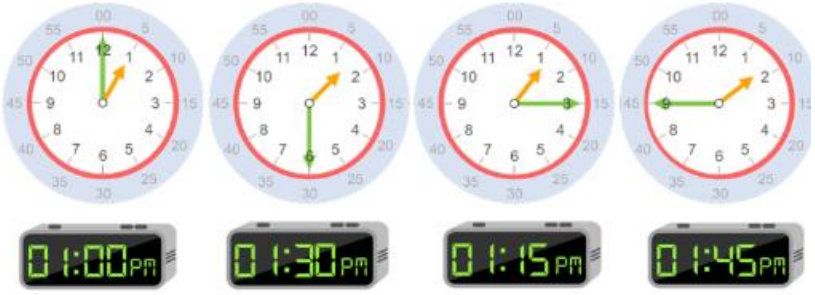

- y media = _ _:30
- y cuarto = _ _:15
- menos cuarto = _ _:45

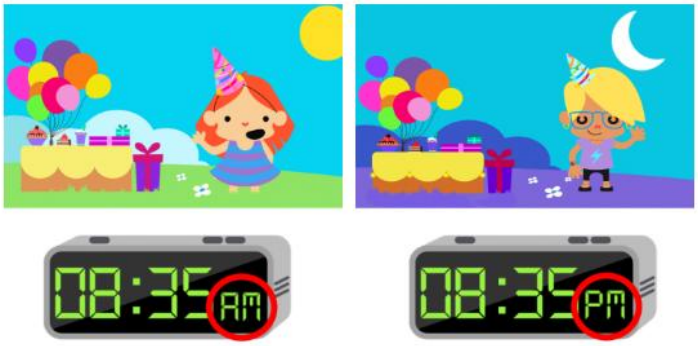

Por ejemplo: *Lola y Eva van a celebrar su cumpleaños y en la invitación viene la misma hora, solo cambian las letras A.M. y P.M. Una de ella lo celebra por la mañana y la otra por la tarde.*

# AM / PM

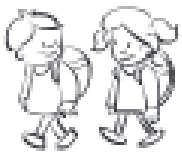

Recorta las estampillas que aparecen a continuación y pégalas en el siguiente cuadro, según corresponda.

| AM | PM |
|---|---|
| | |

1.

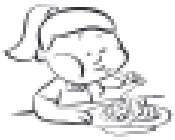

Partir al colegio

2.

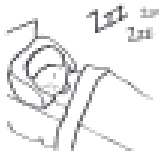

Cenar

3.

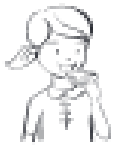

Ir a dormir

4.

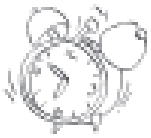

Tomar desayuno

5.

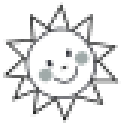

Despertarse

6.

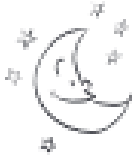

Amanecer

7.

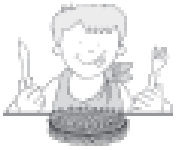

Anochecer

8.

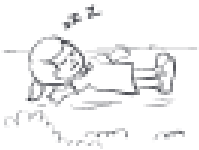

Tomar onces

9.

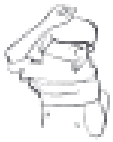

Dormir siesta

10. Vestirse

# Leyendo y escribiendo la hora

Observa y lee el siguiente ejemplo y luego, escribe tú la hora que marca cada reloj.

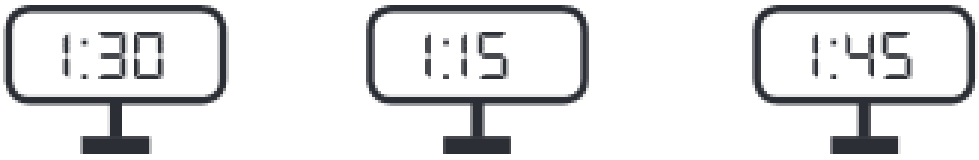


1 hora y media | 1 hora y 15 minutos | 15 minutos para las 2

1) 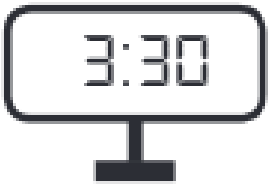


2) 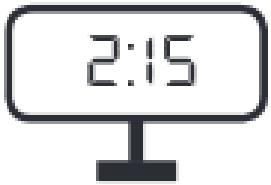


3) 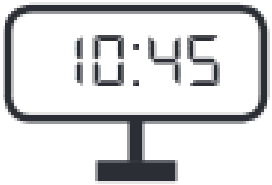


4) 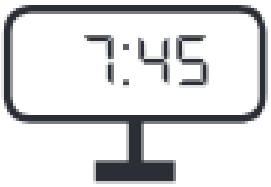


5) 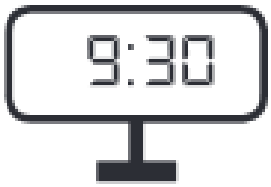


6) 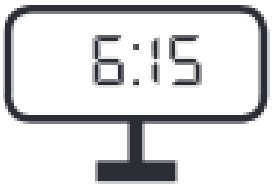


7) 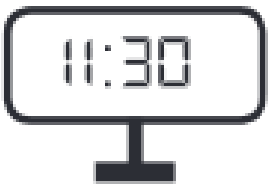


8) 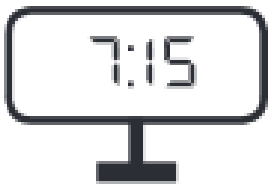


9) 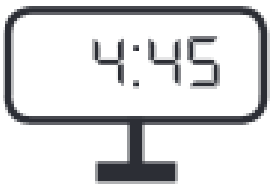


10) 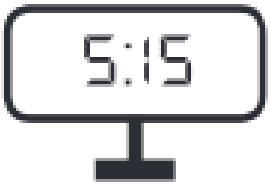


11) 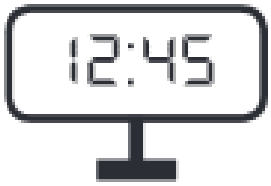


12) 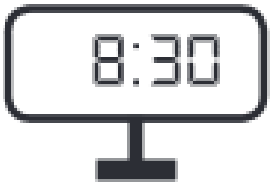

## 1 Lee y calcula.

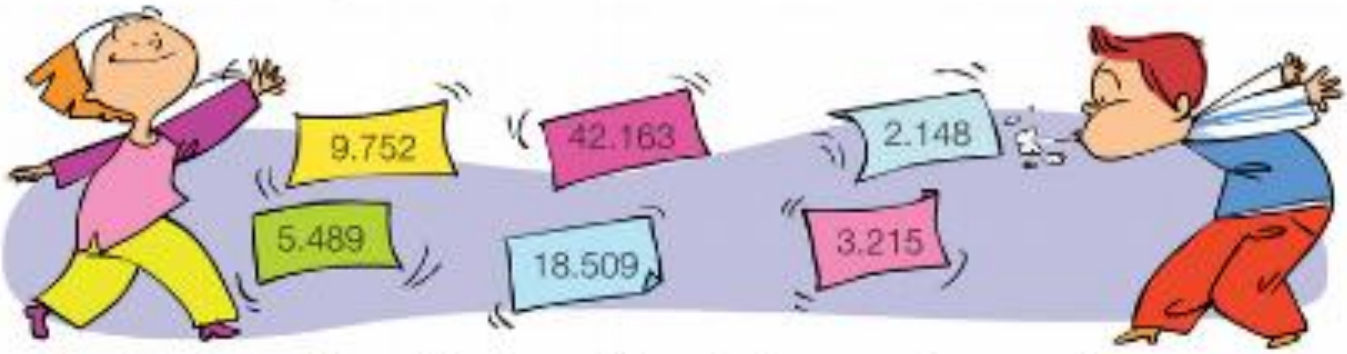

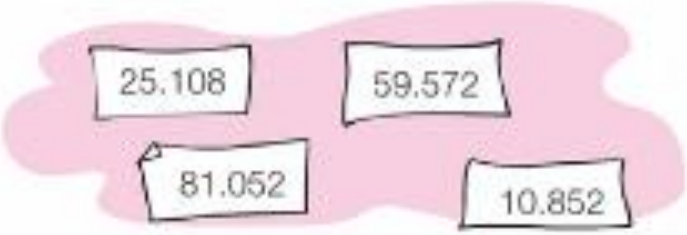

Victoria y Javier juegan con tarjetas a adivinar números dando pistas.

Victoria le dice a Javier: «Si quieres adivinar el número que he pensado, sigue estos pasos»:

1.º Suma los tres números mayores.

2.º Suma los tres números menores.

3.º Resta los dos resultados obtenidos.

- Colorea la tarjeta con el número que ha pensado Victoria y escribe cómo se lee.

▸ _____

## 2 Con las cifras de estas tarjetas, escribe.

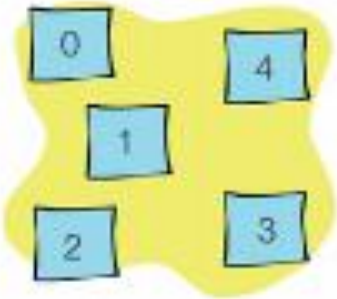


- El mayor número de cuatro cifras ▸
- El menor número de cuatro cifras ▸
- El mayor número de cinco cifras ▸
- El menor número de cinco cifras ▸

## CIENCIAS NATURAIS

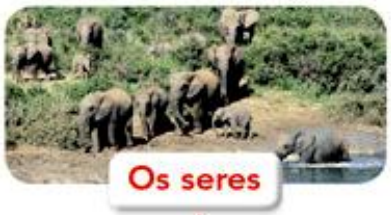

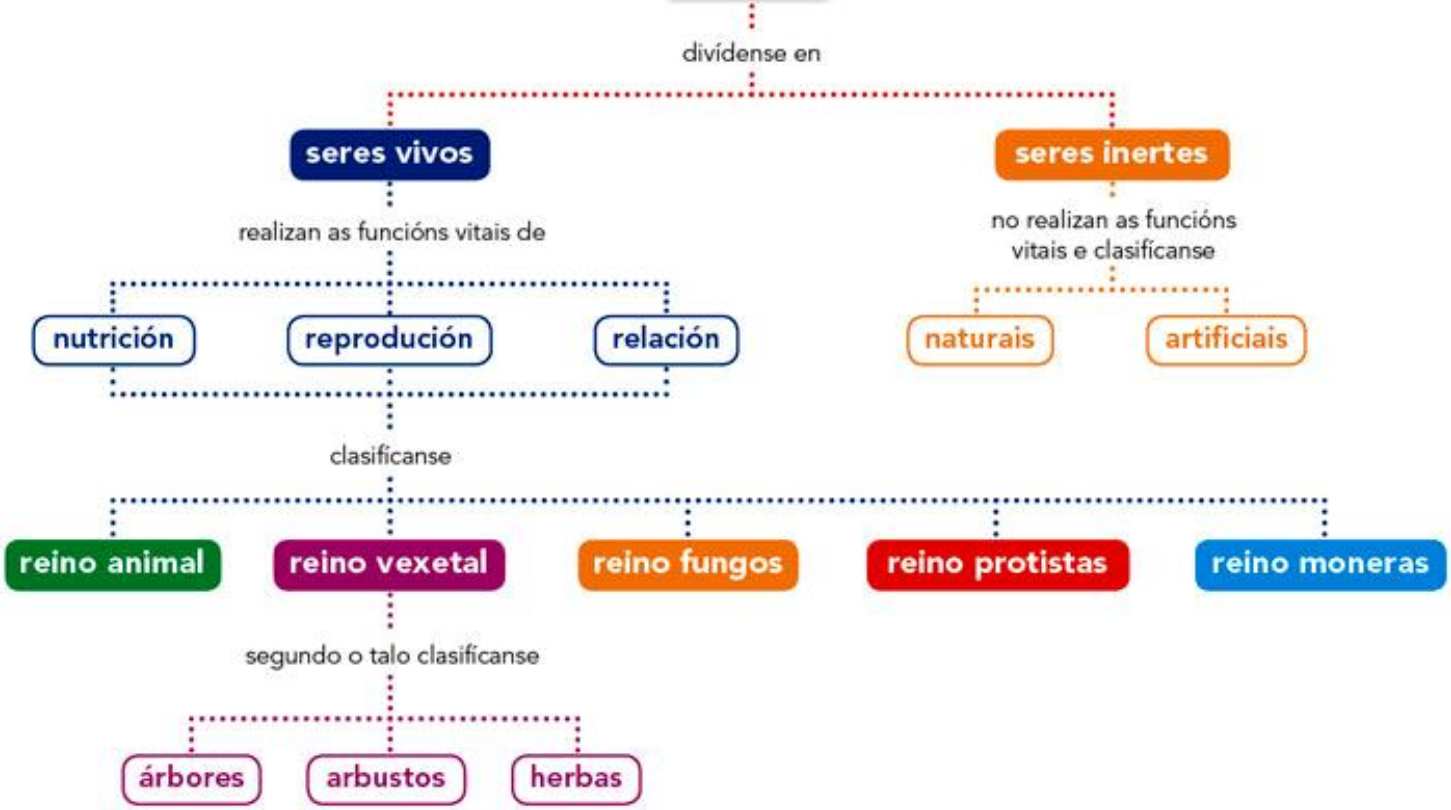


**Completa o texto fixándote no esquema anterior.**

- Os seres ..... agrúpanse en cinco ..... : reino ..... , reino ..... , reino ..... , reino protistas e ..... moneras.
- As plantas fabrican o seu propio ..... e non poden ..... .
- Segundo o tamaño do talo, as plantas ser ..... , herbas ou ..... .
- As plantas poden clasificarse en plantas con ..... e plantas ..... flores .
- Na flor distínguese o ..... , formado polos sépalos , a .....cun conxunto de..... , os ..... e o ..... .

**Resolve as adiviñas:**

*Por abe empeza o meu nome,*
*pon lá para rematar,*
*se me queres coñecer,*
*ambas terás que xunta .*

***É a ..... ( froito seco)***

*Vou vestida de vermello.*
*pero teño un ollo negro;*
*cando chega a primavera*
*o meu traxe o campo alegra.*

***É a ..... (flor)***

**07/05/20:**

# LENGUA CASTELLANA

**RECUERDA**

- El **sonido K** se escribe con **c** cuando va delante de **a, o, u**. Por ejemplo: *roca*, *continente*, *cueva*.
- El **sonido K** se escribe con **qu** cuando va delante de **e, i**. Por ejemplo: *terráqueo*, *acequia*.

## 1 Lee el texto y clasifica las palabras destacadas.

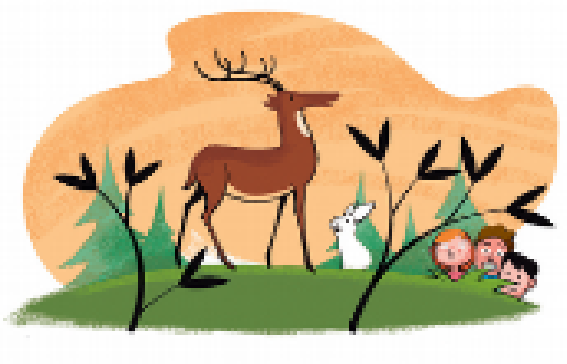

### Un magnífico paseo

**Enriqueta** y sus amigos pasaron el día en el **campo**. Primero, **recorrieron** un estrecho sendero hasta llegar a un **bosque**. Los ciervos y **conejos corrían** entre los arbustos. Todos disfrutaron de **aquel** maravilloso lugar, a pesar del **calor** y los **mosquitos**. Al final, **cuando** empezó a **oscurecer**, regresaron a **casa**.

Con c ▶

Con qu ▶

## 2 Completa las palabras y copia la oración.

Enri___e escribe con __uidado en su __uaderno.

## 3 Escribe los nombres de los dibujos que tienen el sonido K.

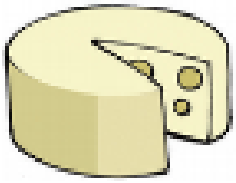

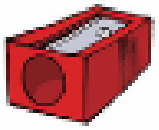

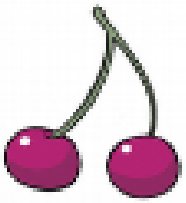

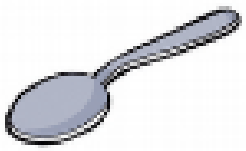

**4** **Copia estas palabras completándolas con *c* o *qu*. Después, rodea la sílaba que contiene el sonido K de cada palabra.**

| | | |
|---|---|---|
| ✦orazón | ta✦illa | cha✦eta |
| ✦aparazón | a✦uarela | par✦e |
| ✦uadrado | hor✦illa | bús✦eda |

**5** **Escribe palabras con el sonido K a partir de las siguientes.**

Fíjate en el ejemplo.

casa ▶ casera

chocolate ▶

arco ▶

barco ▶

banco ▶

pescado ▶

**6** **Escribe nombres que tengan el sonido K.**

Alimentos

Animales

Personas

## Mejoro mi ortografía

**7** **Copia cada palabra con atención.**

| | | |
|---|---|---|
| colegio | querido | cultivar |
| cacahuete | mágico | recoger |

# LA RUTINA DIARIA DE PABLO

Todos los días Pablo ( levantarse ) _____ a las _____.

(ducharse) _____ , ( vestirse) _____ y (desayunar)

_____ alrededor de las _____.

Después de desayunar (salir) _____de _____a las _____.

Para ir al trabajo (coger ) _____el _____ . (Trabajar ) _____

en la oficina desde las _____hasta _____.

Normalmente (comer) _____ _____ y _____

Después de la comida (volver ) _____ al trabajo y (trabajar) _____ hasta las

_____. Cuando (llegar )_____ a _____(preparar)

_____ la cena. Después de la cena a veces (ver)_____la _____,

o ( leer) _____el _____.Pero si está cansado (relajarse)_____

en el _____ o (bañarse ) _____. Finalmente (acostarse)

_____alrededor de las _____

iSLCollective.com

# .MATEMÁTICAS

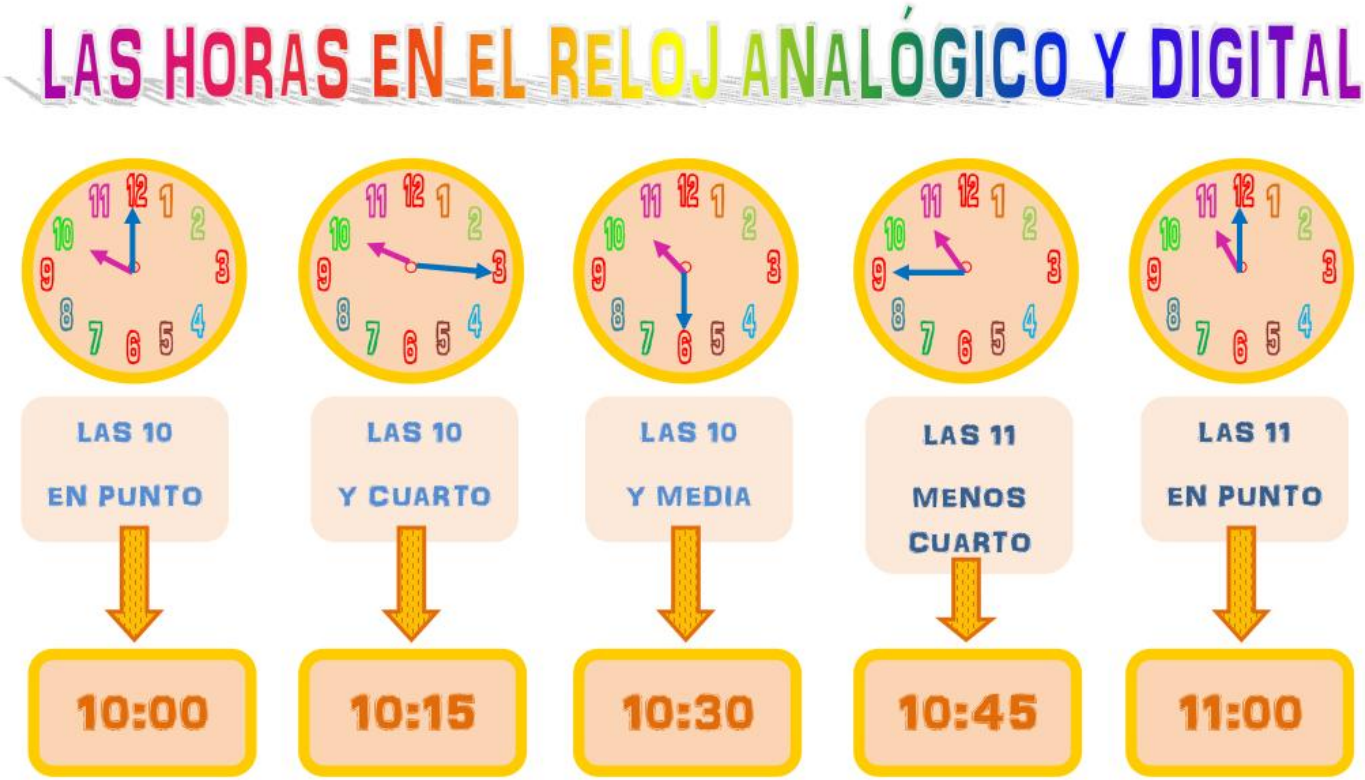


| | |
|---|---|
| 2:00 - Son las dos en punto. | 2:30 - Son las dos y media. |
| 2:05 - Son las dos y cinco. | 2:35 - Son las tres menos veinticinco. |
| 2:10 - Son las dos y diez. | 2:40 - Son las tres menos veinte. |
| 2:15 - Son las dos y cuarto. | 2:45 - Son las tres menos cuarto. |
| 2:20 - Son las dos y veinte. | 2:50 - Son las tres menos diez. |
| 2:25 - Son las dos y veinticinco. | 2:55 - Son las tres menos cinco. |

| | |
|---|---|
| Para las 12:00 se puede decir: | Otras expresiones: |
| - Las doce en punto. | ... de la mañana (hasta el mediodía) |
| - El mediodía (= 12 del día) | ... de la tarde (desde el mediodía hasta la noche) |
| - La medianoche (= 12 de la noche) | ... de la noche (cuando está oscuro) |

http://www.educa.jcyl.es/educacyl/cm/gallery/Recursos%20Infinity/juegos/que_hora_es/que_hora_es.htm

# Reloj digital & Reloj analógico

Une con una línea cada reloj digital con el reloj analógico que marque la misma hora.

## Reloj digital

1) 12:15

2) 6:30

3) 8:45

4) 1:00

5) 10:15

## Reloj analógico

a)

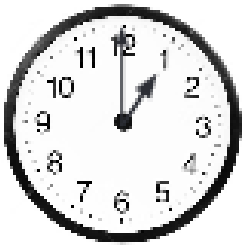

b)

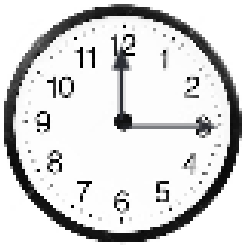

c)

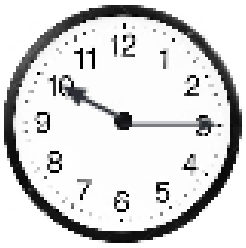

d)

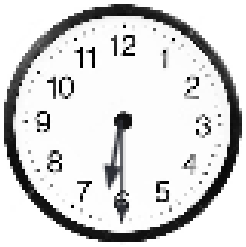

e)

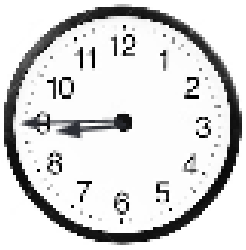

## OUTRAS ACTIVIDADES

Colorea según las siguientes instrucciones:

- De verde, los pentágonos que tengan una letra u.
- De amarillo, los círculos que tengan un número 5.
- De morado, los cuadrados que tengan una letra v.
- De azul, los triángulos que tengan una letra S.

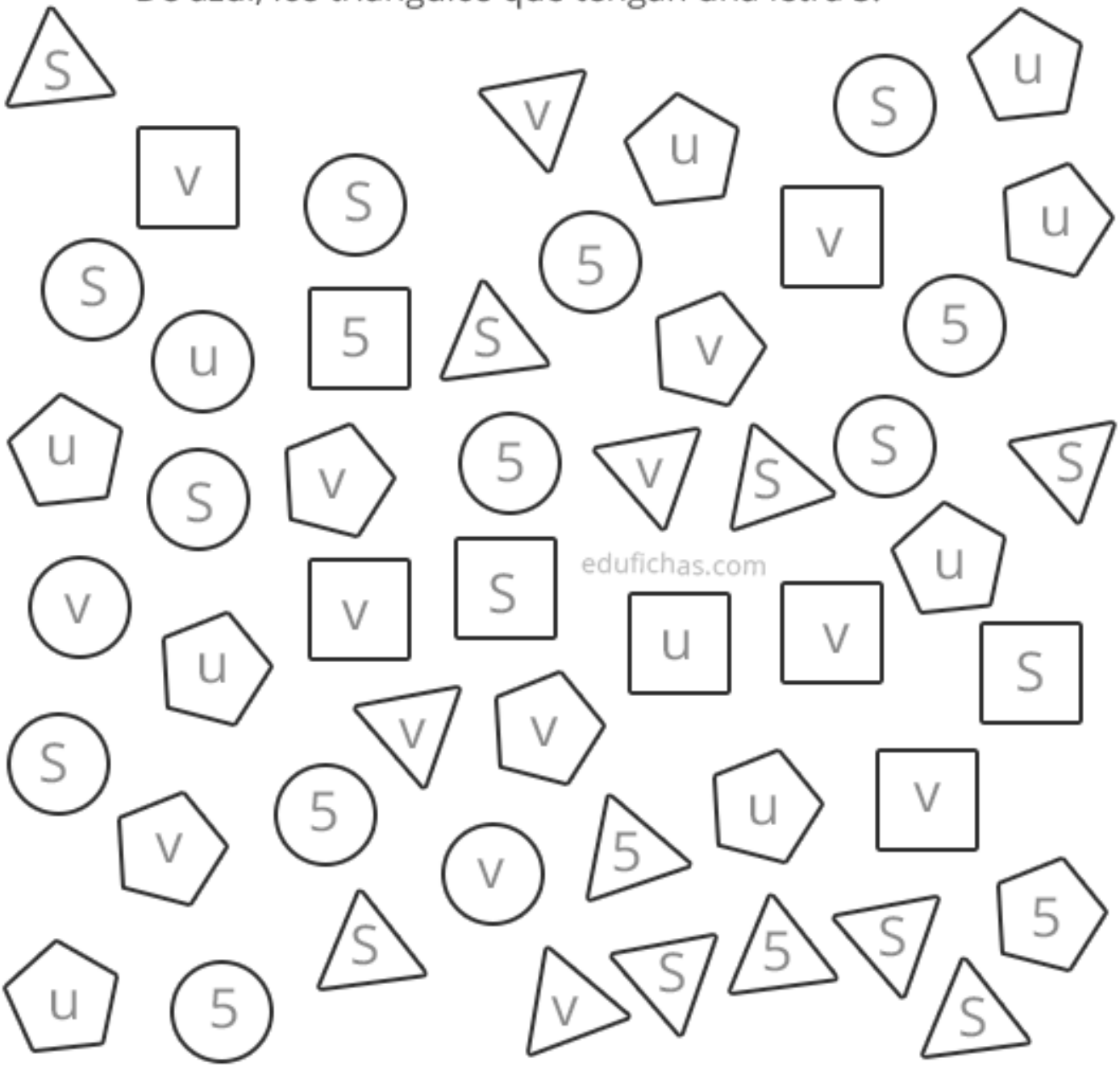

Cuenta los doses que hay en la imagen

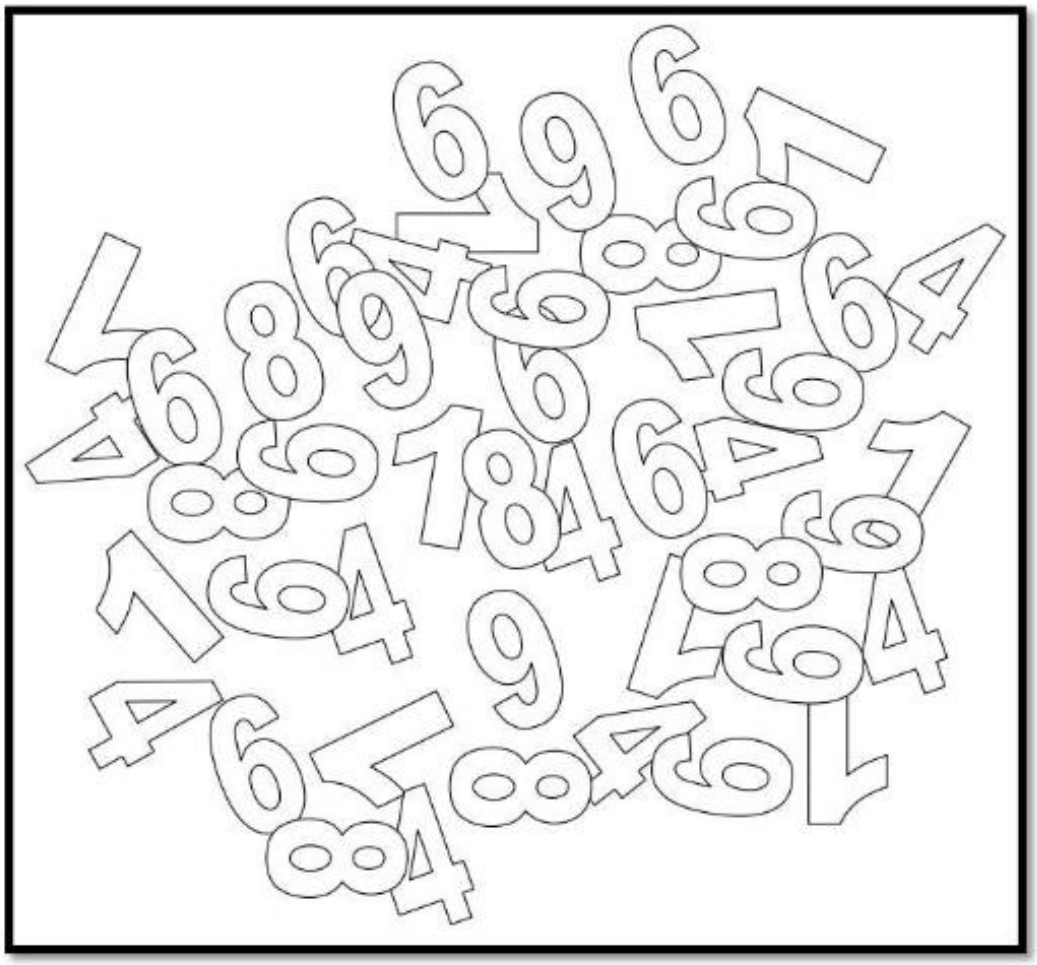

Reproduce debajo cada modelo.

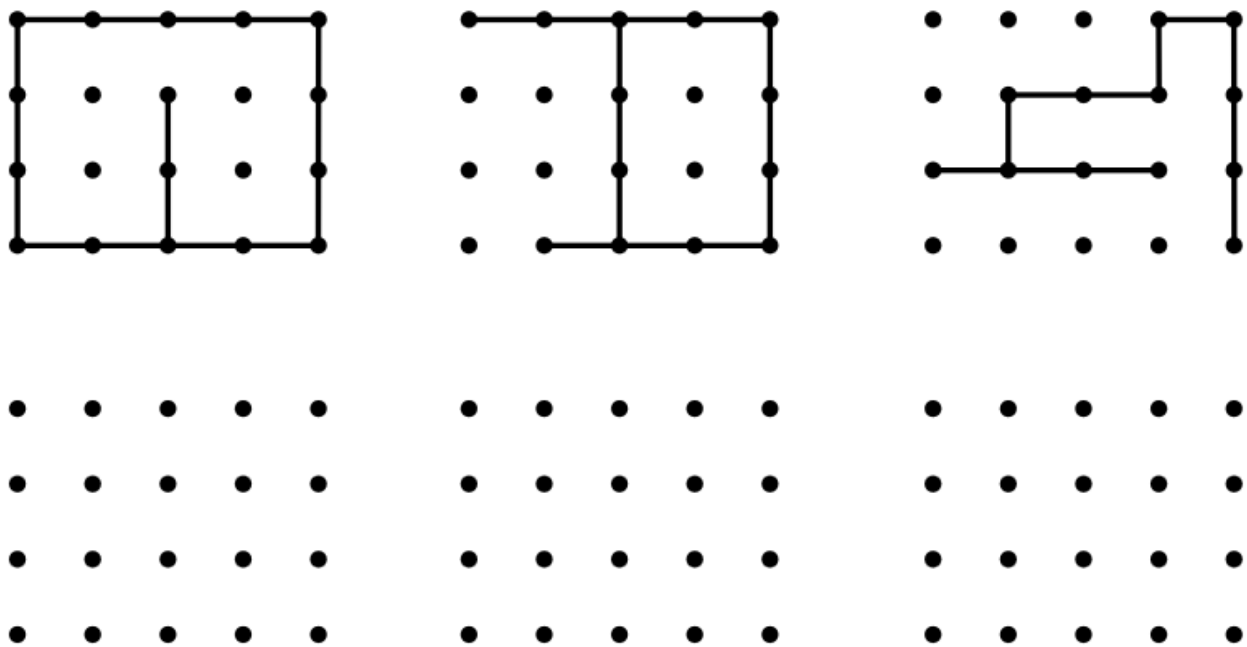

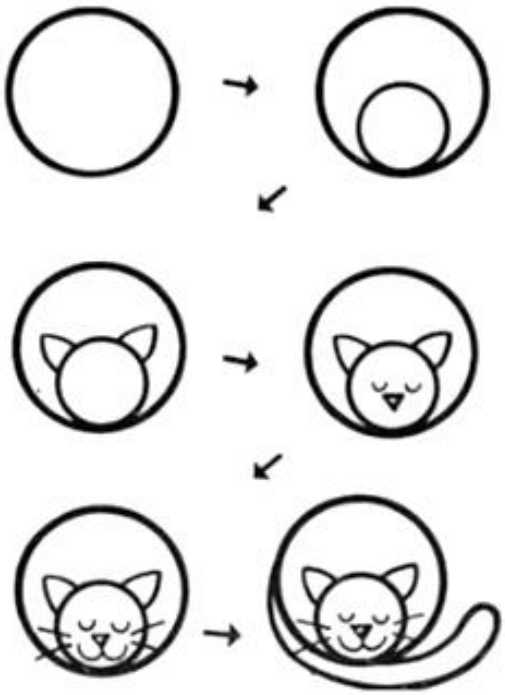

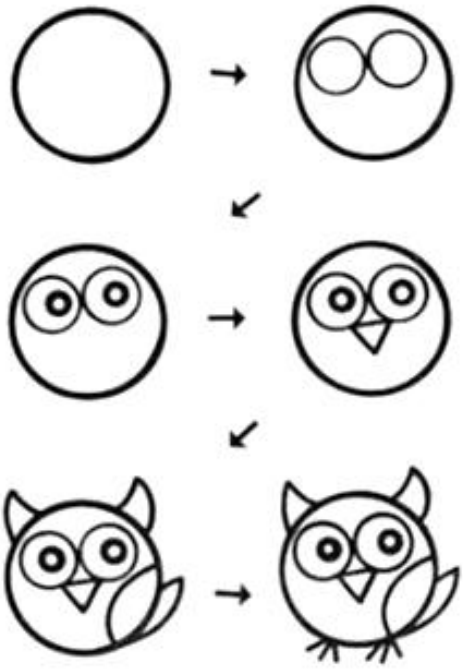

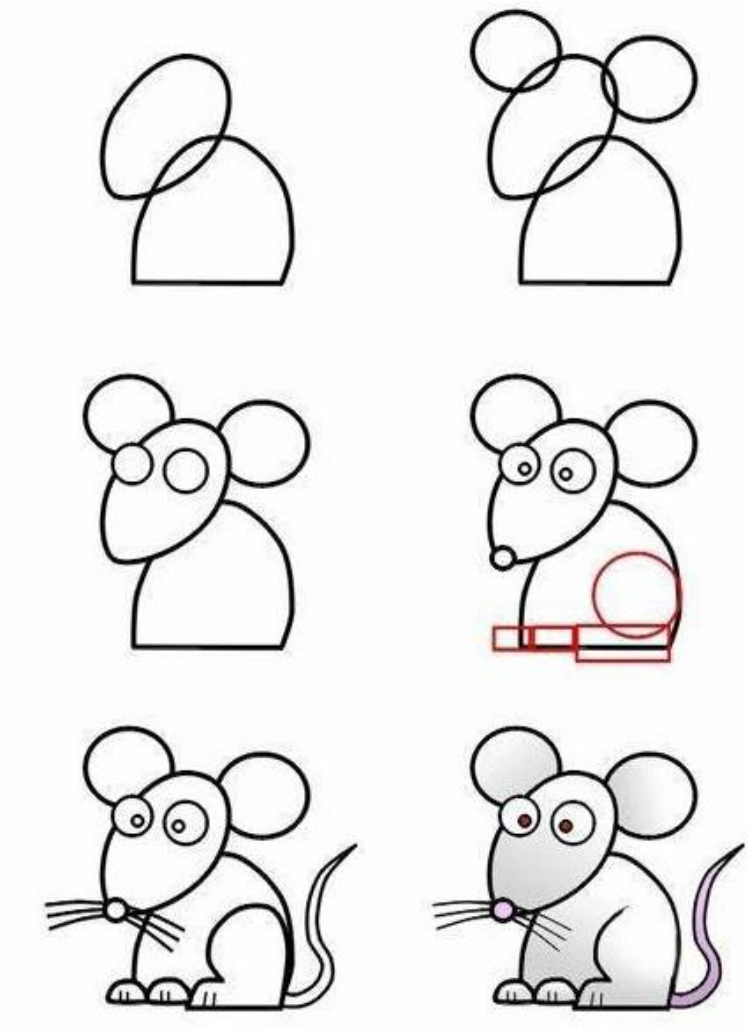

Dibuja paso a paso:

**08/05/20:**

LINGUA GALEGA

# Festa na rúa

**1**

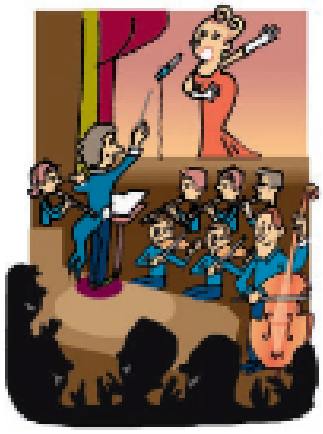

Risca en cada caso a palabra que non encaixa e poderás ler o texto.

### Un gran comezo

Esta noite hai concerto no auditorio. No [escenario | altofalante], a famosa [cantante | camareira] Viridiana interpreta os seus temas máis coñecidos, acompañada por [un micrófono | unha orquestra] magnífica. O [público | foco] aplaude desde a bancada. Que forma tan extraordinaria de comezar as festas!

**2**

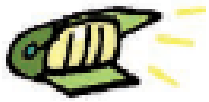

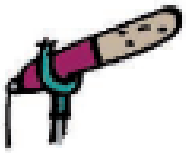

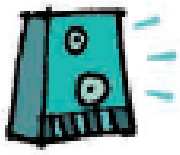

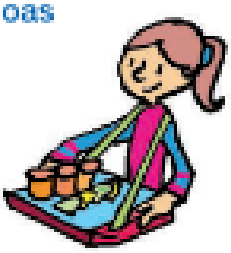

Escribe os nomes dos elementos representados. Correspóndense coas palabras que riscaches na actividade anterior.

**3** Substitúe cada letra pola que ocupa o posto anterior no alfabeto e escribe o nome de cada adorno.

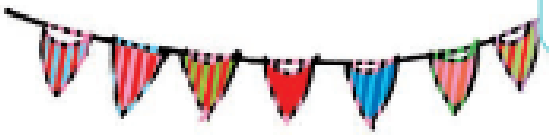

C B Ñ E F L S P M B T

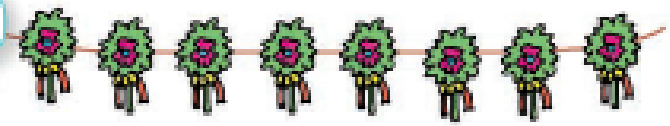

H S L M B Ñ E B T

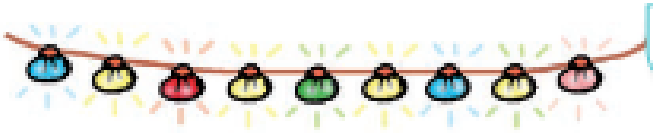

M B N Q B E B T

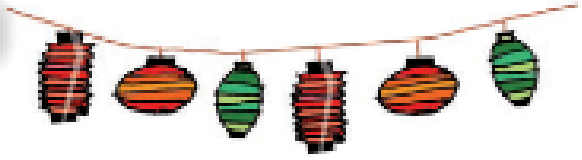

G B S P L T

## SABER FACER REDACTAR INSTRUCIÓNS

**1**

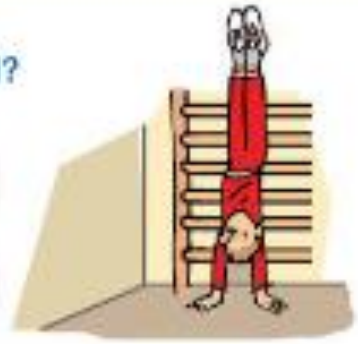

**Observa o debuxo e pinta. En que consiste facer a vertical?**

Consiste en poñerse cabeza abaixo apoiándose nas mans.

Consiste en enfadarse moito e botarse ao chan.

**2**

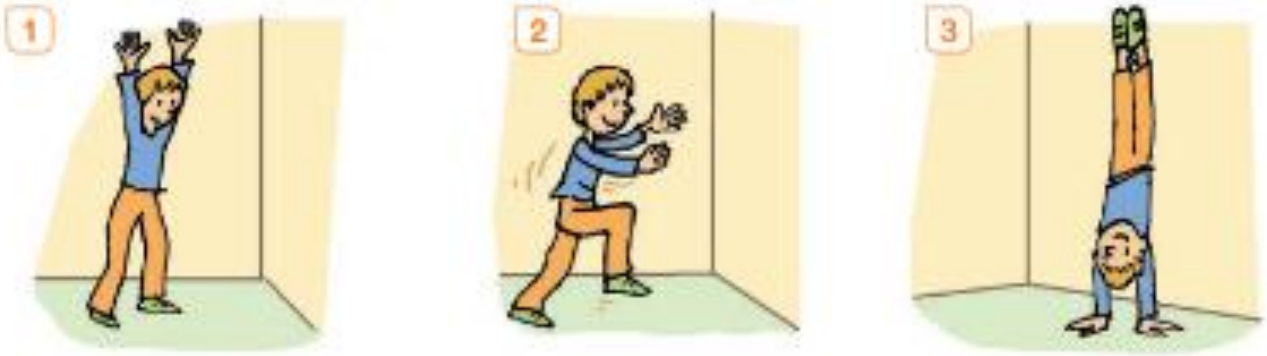

**Observa os debuxos e ordena as instrucións para facer a vertical.**

- [ ] Adiantar unha perna para coller impulso mentres se dirixen os brazos cara adiante.
- [ ] Poñerse diante dunha parede cos brazos en alto ben dereitos.
- [ ] Apoiar as mans no chan e erguer as pernas no aire ata que toquen a parede.

**3** **Completa coa información da actividade 1 e coas instrucións da actividade 2 transformadas en ordes.**

Facer a vertical consiste en _____

_____

En primeiro lugar, _____

_____

A continuación, _____

_____

Finalmente, _____

_____

# MATEMÁTICAS

**1**

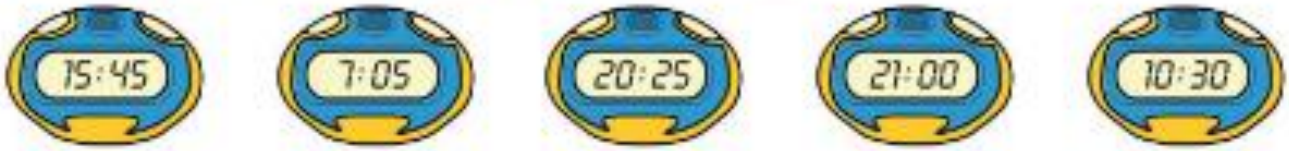

Observa la hora que marca cada reloj digital y rodea.

Marca una hora antes del mediodía. Marca una hora después del mediodía.

**2**

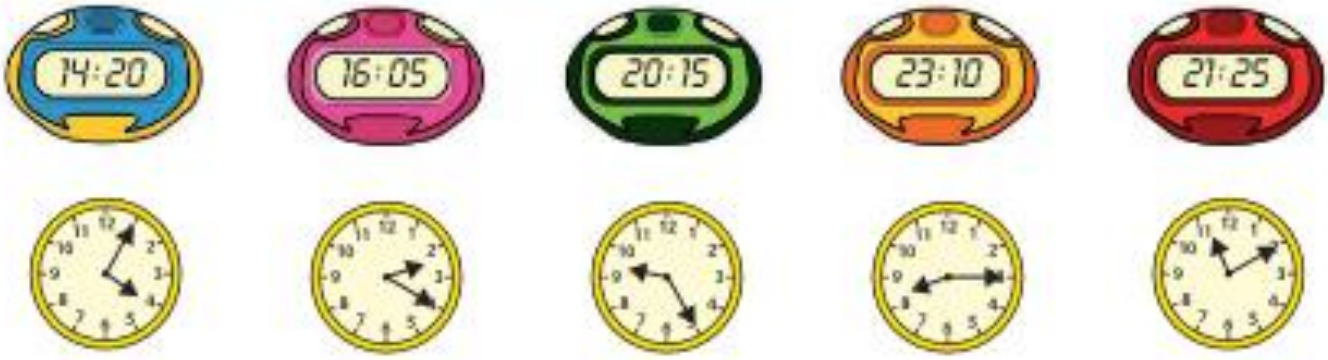

Relaciona los relojes que marcan la misma hora.

**3**

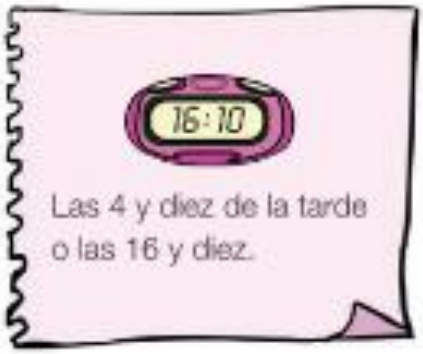

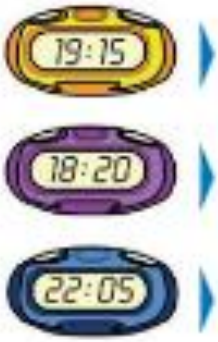

Observa el ejemplo y escribe la hora que marca cada reloj de dos formas.

**4** Representa la hora en un reloj digital.

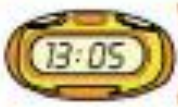


1 hora y 15 minutos después

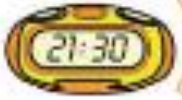


1 hora y media después

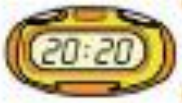


1 hora y 20 minutos antes

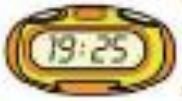


1 hora y cuarto antes

## Colorea igual las cartelas que expresan el mismo número.

629

2.690

926

9.026

Nueve mil veintiséis

Novecientos veintiséis

Dos mil seiscientos noventa

Seiscientos veintinueve

## Escribe cómo se lee el número de cada banderín.

370 — 1.564 — 3.015 — 5.690 — 8.753 — 9.801

- _____
- _____
- _____
- _____
- _____
- _____

## Lee y escribe en cada coche el número de su matrícula.

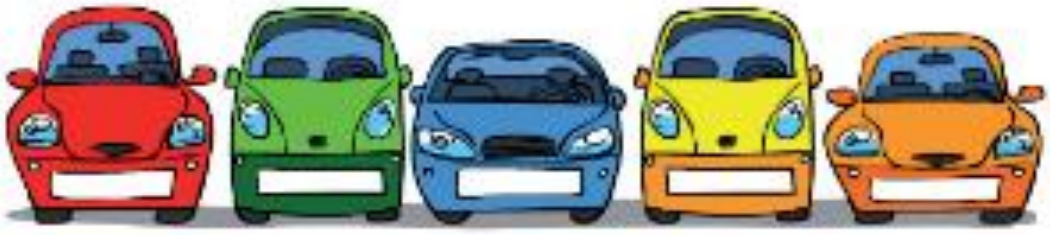

- El número de la matrícula del coche rojo es dos mil ochocientos diecinueve.
- El número de la matrícula del coche verde es cuatro mil novecientos diez.
- El número de la matrícula del coche azul es siete mil cuatrocientos dieciocho.
- El número de la matrícula del coche amarillo es nueve mil noventa.
- El número de la matrícula del coche naranja es nueve mil setecientos cinco.

Nombre: Fecha:

actiludis.com

# SUMAS y RESTAS

abn CALCULO

| | | | | |
|---|---|---|---|---|
| 967 + 5 | 846 - 4 | 159 + 6 | 696 - 6 | 475 + 8 |
| 760 - 20 | 646 + 18 | 567 - 45 | 230 + 85 | 488 - 63 |
| 647 + 184 | 875 - 624 | 555 + 266 | 946 - 626 | 675 + 218 |
| 603 - 203 | 465 + 218 | 906 - 903 | 364 + 182 | 395 - 324 |

Resuelve las siguientes operaciones y busca la pieza que contenga la solución, recórtala y pégala en su lugar. Obtendrás un dibujo oculto.




Todas las imágenes y personajes mostrados en esta página son copyright de sus respectivos propietarios. Su uso es solo educativo personal y sin ánimo de lucro.

Me gusta actiludis

Este material puede compartirlo en redes sociales, blog y web enlazando al sitio original en actiludis.com para estar al día de novedades gratuitas y originales.

Queda prohibido descargar para compartir desde un blog, web o sitio en la red, externo al original.

## CIENCIAS NATURAIS

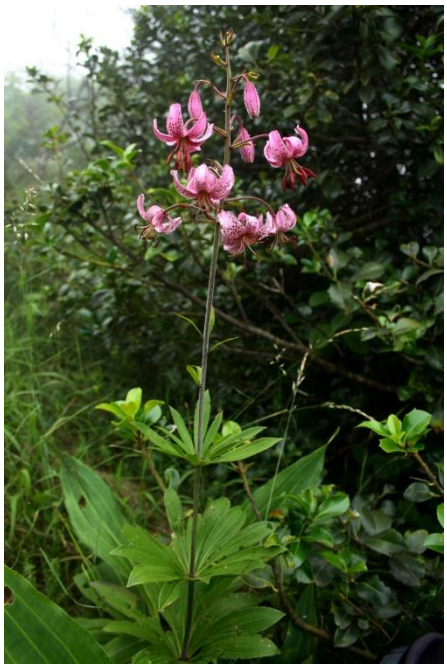

1. **Le o texto con atención e contesta as preguntas.**

O martagón ou azucena de montaña é unha planta dunha gran beleza que medra nos bosques ou prados húmidos das rexións montañosas.

Do seu bulbo amarelo brota na primavera un longo talo que florece en xuño ou xullo.

As flores, de cor rosácea, permanecen pechadas e inclinadas cara o chan durante o día, pero ao chegar a noite os pétalos ábrense e levántanse lentamente para permitir a polinización.

Os insectos polinizadores poden ser bolboretas nocturnas que acoden á planta atraídas polo olor que desprenden as súas flores.

*Con que outro nome se coñece o martagón ? ….....*

*Onde medra o martagón ? ….....*

*Cando florece? ….....*

*De que cor son as súas flores ? ….....*

*Como están as flores durante o día? ….....*

*E durante a noite?.....*

*Que insectos lle levan o pole ? ….....*

*Por que acoden estes insectos á planta ?.....*

*O martagón reprodúcese por medio dun ….....*

*É unha planta silvestre ou cultivada ?.....*

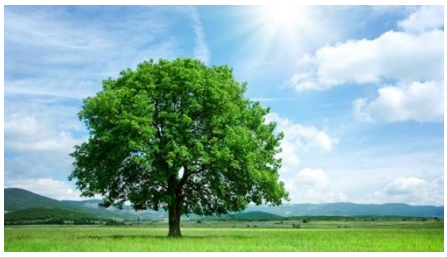

2.

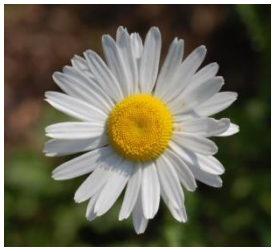

**Escribe V se é verdadeiro ou F se é falso.**

Os seres inertes realizan as funcións vitais ……....

O talo das árbores chámase tronco ……....

A corola está formada por sépalos ……...

O zume bruto está formado por auga e sales minerais …….

Os estames conteñen o pole …….