SUMAS Y RESTAS CON LLEVADAS

1 Calcula.

rojo 623 + 247

azul 728 − 351

verde 469 + 154

rojo 973 − 465

azul 452 + 376

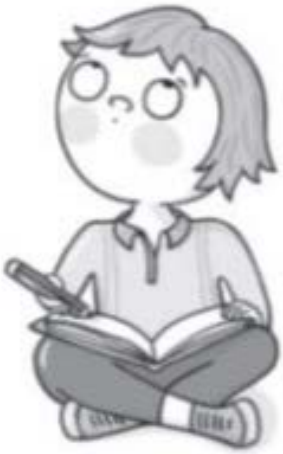

Busca los resultados y colorea. Después, sigue la cenefa.

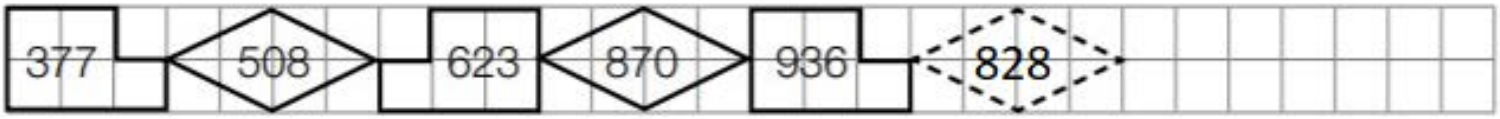

CÁLCULO

Intenta calcular mentalmente:

- LOS PICOS DE CUATRO PÁJAROS =
- LAS ALAS DE 6 PALOMAS =
- TRES NÚMEROS DEPUÉS DE 9 =
- DOS DECENAS DE TOMATES =
- DOS NÚMEROS ANTES DE 40 =
- FALTAN 2 UNIDADES PARA TENER 15 =